Міністерство освіти і науки України

ХАРКІВСЬКИЙ НАЦІОНАЛЬНИЙ УНІВЕРСИТЕТ БУДІВНИЦТВА ТА АРХІТЕКТУРИ

Спеціальність 075

МЕТОДИЧНІ ВКАЗІВКИ

до виконання контрольних робіт

з дисципліни «Вища математика»

для студентів спеціальності 075 «Маркетинг»

заочної форми здобуття освіти

Харків 2019

Міністерство освіти і науки України
ХАРКІВСЬКИЙ НАЦІОНАЛЬНИЙ УНІВЕРСИТЕТ
БУДІВНИЦТВА ТА АРХІТЕКТУРИ

Спеціальність 075

МЕТОДИЧНІ ВКАЗІВКИ

до виконання контрольних робіт

з дисципліни «Вища математика»

для студентів спеціальності 075 «Маркетинг»

заочної форми здобуття освіти

Затверджено на засіданні кафедри
вищої математики.
Протокол № 15 від 22.11.2019

Харків 2019

Методичні вказівки до виконання контрольних робіт з дисципліни «Вища математика» для студентів спеціальності 075 «Маркетинг» заочної форми здобуття освіти. / Укладач: В. О. Гаєвська. – Харків: ХНУБА, 2019. – 48с.

Рецензент О.В. Бабаєва

Кафедра вищої математики

ВСТУП

Мета даного видання – надання допомоги студентам заочної форми здобуття освіти в організації самостійної роботи під час вивчення таких тем з дисципліни «Вища математика», як: «Лінійна та векторна алгебра», «Аналітична геометрія», «Диференціальне числення функції однієї змінної», «Інтегральне числення функції однієї змінної», «Функції багатьох змінних», «Диференціальні рівняння».

Видання містить програму навчальної дисципліни, варіанти для виконання контрольних робіт, зразки виконання контрольних робіт. Зміст, повнота й рівень складності запропонованих завдань відповідають рівню вимог до математичної підготовки студентів спеціальності 075 «Маркетинг».

Контрольні роботи №1 и №2 повинні виконуватися в одному зошиті, на обкладинці якого студенту слід розбірливо написати своє прізвище, ініціали, шифр, номер контрольної роботи і назву дисципліни.

Розв'язання завдань необхідно проводити в тій же послідовності, яка наводиться в умовах задач. При цьому умова завдання повинна бути повністю переписана перед її розв'язанням.

Програма навчальної дисципліни

Модуль 1 (семестр 1)

Змістовий модуль 1. Лінійна алгебра та аналітична геометрія. Вступ до аналізу. Диференціальне числення функції однієї змінної.

Тема 1. Матриці, лінійні операції. Визначники довільного порядку, їх властивості. Методи обчислення визначників. Розв'язування систем лінійних рівнянь методами Крамера, Гаусса, за допомогою оберненої матриці. Вектори та дії з ними. Проекція вектора на вісь. Скалярний, векторний та змішаний добутки векторів. Їх властивості.

Тема 2. Рівняння лінії на площині. Рівняння поверхні у просторі. Рівняння площини та пряма лінія у просторі. Криві та поверхні другого порядку. Полярні координати, параметричне завдання ліній.

Тема 3. Функція. Способи завдання. Нескінченно малі та нескінченно великі величини. Зв'язок між ними. Границя функцій. Перша та друга особливі границі. Неперервність функції, класифікація точок розривів, основні теореми про неперервні функції.

Тема 4. Похідна функцій, практичні тлумачення, прості застосування. Правила диференціювання функції. Таблиця похідних. Похідна оберненої, неявної, параметрично заданої функції. Диференціал функції, інваріантність форми першого диференціала. Еластичність функції.

Тема 5. Похідні та диференціали вищих порядків. Основні теореми про диференційовані функції (Ролля, Лагранжа, Лопіталя). Формули Тейлора та Маклорена. Монотонність, екстремум, опуклість, кривина функції. Асимптоти. Загальна схема побудови графіка функцій.

Змістовий модуль 2. Інтегральне числення функції однієї змінної. Функції багатьох змінних. Диференціальні рівняння. Ряди.

Тема 6. Первісна та невизначений інтеграл, властивості. Таблиця невизначених інтегралів. Інтегрування заміною змінної та частинами. Стандартна техніка невизначеного інтегрування.

Тема 7. Визначений інтеграл, властивості. Формула Ньютона-Лейбниця. Методи підстановки та інтегрування частинами у визначеному інтегралі. Геометричне та економічне застосування визначених інтегралів. Невласні інтеграли. Дослідження на збіжність. Інтеграл Пуассона.

Тема 8. Означення функції багатьох змінних. Частинні похідні та диференціали функцій двох змінних. Екстремуми функцій двох змінних (необхідні та достатні умови). Умовний екстремум. Похідна за напрямом. Градієнт.

Тема 9. Диференціальні рівняння першого порядку. Існування і єдність розв'язку задача Коші. Диференціальні рівняння з відокремлюваними змінними, однорідні лінійні, Бернуллі. Лінійні однорідні диференціальні рівняння другого порядку зі сталими коефіцієнтами. Структура загального розв'язку. Лінійні неоднорідні диференціальні рівняння другого порядку зі сталими коефіцієнтами. Розв'язування методом варіації сталих. Системи диференціальних рівнянь. Диференціальні рівняння в моделюванні економічних ситуацій.

Тема 10. Ряди, збіжність рядів. Гармонічний ряд. Необхідна умова збіжності. Стандартні достатні ознаки збіжності рядів з додатними членами (порівняння, Даламбера, Коші (радикальна, інтегральна)). Знакозмінні ряди. Абсолютна та умовна збіжність. Функціональні та степеневі ряди. Збіжність. Теорема Абеля. Ряди Тейлора та Маклорена. Стандартні розвинення деяких функцій у степеневі ряди.

Контрольна робота №1
«Лінійна алгебра та аналітична геометрія. Вступ до аналізу. Диференціальне числення функції однієї змінної»

Завдання 1.1 Розв'язати систему лінійних рівнянь

1) методом Крамера;
2) за допомогою оберненої матриці.

Виконати перевірку.

Варіант №1

$$\begin{cases} x_1 - 2x_2 + x_3 = 1; \\ 2x_1 + x_2 - x_3 = 2; \\ x_1 - x_2 + 2x_3 = 3. \end{cases}$$

Варіант №2

$$\begin{cases} x_1 + x_2 - x_3 = 1; \\ 3x_1 - x_2 + 2x_3 = 8; \\ -2x_1 + 2x_2 + 3x_3 = 11. \end{cases}$$

Варіант №3

$$\begin{cases} 3x_1 - 2x_2 + x_3 = 1; \\ x_1 + x_2 - x_3 = -3; \\ 2x_1 \quad + \quad x_3 = -2. \end{cases}$$

Варіант №4

$$\begin{cases} 5x_1 + x_2 - x_3 = 7; \\ 2x_1 - 3x_2 + 2x_3 = 12; \\ x_1 + 2x_2 + 3x_3 = 1. \end{cases}$$

Варіант №5

$$\begin{cases} 2x_1 + x_2 = 5; \\ x_1 - 2x_2 + 3x_3 = 10; \\ 3x_1 - 5x_2 - x_3 = -17. \end{cases}$$

Варіант №6

$$\begin{cases} 2x_1 + x_2 - x_3 = 3; \\ x_1 - 3x_2 + 2x_3 = 11; \\ x_1 + 2x_2 + 8x_3 = 1. \end{cases}$$

Варіант №7

$$\begin{cases} 3x_1 - 2x_2 - x_3 = 1; \\ x_1 - 9x_2 - 5x_3 = 3; \\ x_1 + 2x_2 - 3x_3 = 2. \end{cases}$$

Варіант №8

$$\begin{cases} 3x_1 + 2x_2 + x_3 = 7; \\ -2x_1 - 3x_2 + x_3 = 2; \\ 9x_1 + 5x_2 - 3x_3 = 4. \end{cases}$$

Варіант №9

$$\begin{cases} x_1 + x_2 + x_3 = 6; \\ 2x_1 + 3x_2 - 2x_3 = 9; \\ 6x_1 + 5x_2 - 3x_3 = 13. \end{cases}$$

Варіант №10

$$\begin{cases} 2x_1 + x_2 + 5x_3 = 4; \\ x_1 \quad + \quad 3x_3 = 3; \\ x_1 - 5x_2 + 4x_3 = 1. \end{cases}$$

Варіант №11

$$\begin{cases} 2x_1 + 3x_2 - x_3 = 2; \\ 4x_1 - x_2 - x_3 = 10; \\ x_1 + x_2 - 5x_3 = 6. \end{cases}$$

Варіант №12

$$\begin{cases} 2x_1 + x_2 - x_3 = 2; \\ x_1 + 8x_2 + x_3 = 1; \\ 5x_1 - x_2 - 3x_3 = 4. \end{cases}$$

Варіант №13

$$\begin{cases} 3x_1 \quad + 5x_3 = 2; \\ x_1 - x_2 - 3x_3 = 5; \\ 2x_1 + x_2 + 2x_3 = 6. \end{cases}$$

Варіант №14

$$\begin{cases} x_1 + 2x_2 + x_3 = 5; \\ x_1 - x_2 + 3x_3 = -3; \\ 2x_1 + 7x_2 - x_3 = 7. \end{cases}$$

Варіант №15

$$\begin{cases} 5x_1 - 2x_2 + 3x_3 = 5; \\ x_1 + x_2 + x_3 = 1; \\ 2x_1 + x_2 - 2x_3 = 2. \end{cases}$$

Варіант №16

$$\begin{cases} 6x_1 + x_3 = 14 \\ 5x_1 - 4x_2 - 2x_3 = 2 \\ 2x_1 - x_2 + 3x_3 = 9 \end{cases}$$

Варіант №17

$$\begin{cases} 2x_1 \quad + \quad 5x_3 = 9; \\ x_1 - 3x_2 - 16x_3 = 14; \\ \qquad x_2 - 10x_3 = 13. \end{cases}$$

Варіант №18

$$\begin{cases} 3x_1 - 2x_2 + x_3 = 1; \\ x_1 - 4x_2 + x_3 = -5; \\ x_1 + 2x_2 - 3x_3 = 13. \end{cases}$$

Варіант №19

$$\begin{cases} 2x_1 + x_2 = 5; \\ x_1 - 3x_2 + 2x_3 = 2; \\ 4x_1 + 5x_2 - x_3 = 14. \end{cases}$$

Варіант №20

$$\begin{cases} x_1 + 2x_2 - 4x_3 = 7; \\ \qquad x_2 - 3x_3 = 4; \\ 5x_1 - 9x_2 - 7x_3 = 3. \end{cases}$$

Варіант №21

$$\begin{cases} 3x_1 - x_2 - x_3 = 8; \\ x_1 + 5x_2 + 6x_3 = 7; \\ 2x_1 - 7x_2 - 9x_3 = 1. \end{cases}$$

Варіант №22

$$\begin{cases} 5x_1 + 3x_2 + 16x_3 = 8; \\ 2x_1 \quad + \quad 5x_3 = 9; \\ \qquad x_2 - 10x_3 = -16. \end{cases}$$

Варіант №23

$$\begin{cases} 3x_1 + 4x_2 + 2x_3 = 5; \\ 9x_1 - 6x_2 - 4x_3 = 1; \\ -4x_1 + x_2 + 3x_3 = 1. \end{cases}$$

Варіант №24

$$\begin{cases} 3x_1 + x_2 - 9x_3 = 5; \\ x_1 - 5x_2 + 9x_3 = 12; \\ 2x_1 - 7x_2 - 10x_3 = 7. \end{cases}$$

Варіант №25

$$\begin{cases} 6x_1 - x_2 + x_3 = 2; \\ 15x_1 - 2x_2 - 3x_3 = 7; \\ x_1 + 3x_2 - 2x_3 = 13. \end{cases}$$

Варіант №26

$$\begin{cases} 3x_1 - 2x_2 + x_3 = 3; \\ 5x_1 - 8x_2 + 9x_3 = 3; \\ 2x_1 + x_2 + x_3 = 7. \end{cases}$$

Варіант №27

$$\begin{cases} 6x_1 \quad + \ x_3 = 2; \\ 2x_1 - x_2 - x_3 = 1; \\ 3x_1 + 5x_2 + 6x_3 = 4. \end{cases}$$

Варіант №28

$$\begin{cases} 2x_1 + 2x_2 + x_3 = 7; \\ 3x_1 + 9x_2 + 2x_3 = 4; \\ 2x_1 - 7x_2 - 5x_3 = 9. \end{cases}$$

Варіант №29

$$\begin{cases} x_1 - x_2 + 2x_3 = 7; \\ 3x_1 + x_2 - x_3 = 14; \\ 4x_1 + 2x_2 - 3x_3 = 19. \end{cases}$$

Варіант №30

$$\begin{cases} x_1 + x_2 - 4x_3 = 9; \\ 3x_1 - 2x_2 + 7x_3 = 14; \\ 2x_1 - x_2 + 3x_3 = 11. \end{cases}$$

Завдання 1.2 Задана піраміда, вершинами якої є точки A_1, A_2, A_3 і A_4 (координати точок наведено в таблиці 1). Методами векторної алгебри обчислити:

1) довжину ребра A_1A_2;
2) кут між ребрами A_1A_2 и A_1A_4;
3) проекцію вектора $\overrightarrow{A_1A_3}$ на вектор $\overrightarrow{A_1A_4}$;
4) площу грані $A_1A_2A_3$;
5) об'єм піраміди.

Таблиця 1

Номер варіанта	A_1	A_2	A_3	A_4
1	(4;2;5)	(0;7;2)	(0;2;7)	(1;5;0)
2	(4;4;10)	(4;10;2)	(2;8;4)	(9;6;9)
3	(4;6;5)	(6;9;4)	(2;10;10)	(7;5;9)
4	(3;5;4)	(8;7;4)	(5;10;4)	(4;7;8)
5	(10;6;6)	(-2;8;2)	(6;8;9)	(7;10;3)
6	(1;8;2)	(5;2;6)	(5;7;4)	(4;10;9)
7	(6;6;5)	(4;9;5)	(4;6;11)	(6;9;3)
8	(7;2;2)	(5;7;7)	(5;3;1)	(2;3;7)
9	(8:6;4)	(10;5;5)	(5;6;8)	(8;10;7)
10	(7;7;3)	(6;5;8)	(3;5;8)	(8;4;1)
11	(2;0;0)	(-2;0;-1)	(1;4;2)	(3;0;6)
12	(1;2;3)	(2;0;0)	(3;2;5)	(4;0;0)
13	(-2;0;2)	(0;0;4)	(3;2;5)	(-1;3;2)
14	(3;0;6)	(1;-3;2)	(3;2;5)	(2;2;5)
15	(-2;1;0)	(3;2;7)	(2;2;5)	(6;1;5)
16	(-1;3;0)	(2;0;0)	(4;-1;2)	(3;2;7)
17	(6;1;5)	(5;1;0)	(-4;1;-2)	(-6;0;5)
18	(1;-1;6)	(-5;-1;0)	(4;0;0)	(2;2;5)
19	(0;4;-1)	(3;1;4)	(-1;6;1)	(-1;1;6)
20	(8;5;8)	(3;3;9)	(6:9; I)	(1;7;3)
21	(6;4;8)	(3;5;4)	(5:8:3)	(1;9;9)
22	(3;6;7)	(2;4;3)	(7;6;3)	(4;9;3)
23	(6;9;2)	(9;5;5)	(-3;7;1)	(5;7;8)
24	(3;9;8)	(0;7;1)	(4;1;5)	(4;6;3)
25	(5;8;2)	(3;5;10)	(3;8;4)	(5:5;4)
26	(1;2;6)	(4;2;0)	(4;6;6)	(6;1;1)
27	(7;9;6)	(4;5;7)	(9;4;4)	(7;5;3)
28	(6;6;2)	(5;4;7)	(2;4;7)	(7;3;0)
29	(3;1;4)	(-1;6;1)	(-1;1;6)	(0;4;-1)
30	(1;-2;l)	(0;0;4)	(1;4;2)	(2;0;0)

Завдання 1.3 Задані координати вершин трикутника *ABC*, які наведені в таблиці 2.

Методами аналітичної геометрії

1) скласти рівняння сторони *AB*;

2) скласти рівняння висоти, проведеної з вершини *C*;

3) обчислити довжину висоти, проведеної з вершини *B*;

4) скласти рівнянь прямої, що проходить через центр ваги трикутника паралельно стороні *AC*;

5) знайти площу трикутника;

6) знайти внутрішній кут трикутника при вершині *A*.

Таблиця 2

Номер варіанта	*A*	*B*	*C*	Номер варіанта	*A*	*B*	*C*
1	(-6;-3)	(-4; 3)	(9;2)	16	(2;-1)	(8;7)	(-10;4)
2	(-3;1)	(-1;7)	(I2;6)	17	(5;-3)	(1;0)	(7;2)
3	(-1;3)	(1;9)	(4;7)	18	(4;-б)	(2;2)	(-2;-1)
4	(0;0)	(2;6)	(7;2)	19	(3;4)	(-1;7)	(-4;0)
5	(-2;-6)	(0;0)	(3;-2)	20	(1;-2)	(7;6)	(0;2)
6	(-2;-5)	(6;2)	(0;0)	21	(2;-1)	(-2;-3)	(-6;4)
7	(-2; 0)	(-4;-7)	(5;5)	22	(5;-8)	(3;-2)	(-3;-6)
8	(1;2)	(3;8)	(-4;-I)	23	(8;-2)	(-6;-5)	(0;4)
9	(4;4)	(1;-3)	(9; 0)	24	(7;5)	(3;2)	(4;0)
10	(5;6)	(7;2)	(-6; 0)	25	(3;-7)	(6;0)	(1;1)
11	(-6;-4)	(-1;2)	(6;1)	26	(5;3)	(-1;-2)	(-3;7)
12	(2;0)	(7;2)	(0;5)	27	(3;1)	(-2;8)	(-5;3)
13	(-2;-б)	(-6;-3)	(10;-1)	28	(9;2)	(-5;7)	(0;-3)
14	(-2;1)	(1;3)	(-4;7)	29	(-3;-3)	(3;1)	(-1;4)
15	(2;-4)	(-2;-1)	(4; I)	30	(7;9)	(-2;0)	(-3;2)

Завдання 1.4 Задана піраміда, координати вершин якої A_1, A_2, A_3, A_4 наведені в таблиці 3.

1) скласти рівняння сторони $A_1 A_2$;

2) скласти рівняння площини $A_1 A_2 A_3$;

3) записати рівняння висоти, опущеної з вершини A_4 на площину $A_1 A_2 A_3$;

4) знайти кут між ребром $A_1 A_4$ и гранню $A_1 A_2 A_3$.

Таблиця 3

Номер Варіанта	A_1	A_2	A_3	A_4
1	(2;0;0)	(-2;0;-1)	(1;4;2)	(3;0;6)
2	(-2;0;2)	(0;0;4)	(3;2;5)	(-1;3;2)
3	(1;2;3)	(2;0; 0)	(0;2;5)	(4;0;0)
4	(3;0;6)	(1;-3;2)	(3;2;5)	(2;2;5)
5	(-2;0;-1)	(0,0;4)	(1;3;2)	(3;2;7)
6	(1;-2;1)	(0;0,-4)	(1;4;2)	(2;0;0)
7	(-2;1;0)	(3;2;7)	(2;2;5)	(6;1;5)
8	(-1;3;0)	(2;0;0)	(4;-1;2)	(3;2;7)
9	(6;-1;5)	(5,1;0)	(-4;1;-2)	(-6;0;5)
10	(1;-1;6)	(-5;-1;0)	(4;0;0)	(2;2;5)
11	(3;1;4)	(-1;6;1)	(-1;1;6)	(0;4;-1)
12	(3;3;9)	(6;9;1)	(1;7;3)	(8;5;-8)
13	(3;5;4)	(5;8;3)	(1;9;9)	(6;4;8)
14	(2;4;3)	(7;6;3)	(4;9;3)	(3;6;7)
15	(9;5;5)	(-3;7;1)	(5;7;8)	(6;9;2)
16	(0,7;1)	(4;1;5)	(4;6;3)	(3;9;8)
17	(5;5;4)	(3;8;4)	(3;5;10)	(5;8;2)
18	(6;1;1)	(4;6;6)	(4;2;0)	(1;2;6)
19	(7;5;3)	(9;4;4)	(4;5;7)	(7;9;6)
20	(6;6;2)	(5;4;7)	(2;4;7)	(7;3;0)
21	(4;2;5)	(0;7;1)	(0;2;7)	(1;5;0)
22	(4;4;10)	(7;10;2)	(2;6;4)	(9;6;9)
23	(4;6;5)	(6;9;4)	(1;10;10)	(7;5;9)
24	(3;5;4)	(8;7;4)	(5;10;4)	(4;7;8)
25	(10;6;6)	(-2;6;2)	(6;8;9)	(7;10;3)
26	(1;8;2)	(5;2;6)	(5;7;4)	(4;10;9)
27	(6;6;5)	(4;9;5)	(4;6;11)	(6;9;3)
28	(7;2;2)	(5;7;7)	(5;3;1)	(2;3;-7)
29	(8;6;4)	(10;5;5)	(5;6;8)	(8;10;7)
30	(7;7;3)	(6;5 ;8)	(3;5;8)	(8;4,1)

Завдання 1.5 Визначити похідні першого порядку функцій.

Варіант № 1

1. $r(\varphi) = \varphi \sin\varphi + \cos\varphi$
2. $y = \dfrac{x^2}{\ln x}$
3. $y = arctg\sqrt{4x-1}$
4. $y\sin x - \cos(x-y) = 0$
5. $\begin{cases} x = \dfrac{1+t^3}{t^2-1} \\ y = \dfrac{t}{t^2-1} \end{cases}$

Варіант № 2

1. $y = x^2 \ln x$
2. $y = \dfrac{1+e^x}{1-e^x}$
3. $y = 5\lg^3(4x+1)$
4. $arctgy = x + y^2$
5. $\begin{cases} x = (t^2-2)\sin t + 2t\cos t \\ y = (2-t^2)\cos t + 2t\sin t \end{cases}$

Варіант № 3

1. $y = 4^x + x^4$
2. $y = e^{x^2}\ln x$
3. $y = \dfrac{\sin^2 x}{\cos x}$
4. $x^2\sin y - \cos y + \cos 2y = 0$
5. $\begin{cases} x = \ln(1+t^2) \\ y = t - arctgt \end{cases}$

Варіант № 4

1. $y = (x^2-2x+2)e^{3x}$
2. $y = \sqrt{arctgx} - (\arcsin x)^3$
3. $f(t) = \dfrac{1}{3\cos^2 t} - \dfrac{1}{\cos t}$
4. $x - y = \arcsin x - \arcsin y$
5. $\begin{cases} x = \ln(t^3+2) \\ y = \dfrac{t}{t^3+2} \end{cases}$

Варіант № 5

1. $y = e^{\arcsin 2x}$
2. $y = x^2\log_3 x$
3. $S(t) = \dfrac{t^3}{(1-t)^2}$
4. $e^x\sin y - e^{-y}\cos x = 0$
5. $\begin{cases} x = t^3+3t+1 \\ y = t^3-3t+1 \end{cases}$

Варіант № 6

1. $y = \sqrt{\cos(3x-2)}$
2. $y = x\sqrt{x}(3\ln x - 2)$
3. $y = \dfrac{1}{e^x+1}$
4. $x^2\ln(1+y^3) + y\ln(1+x^3) = 0$
5. $\begin{cases} x = \dfrac{3t}{1+t^3} \\ y = \dfrac{3t^2}{1+t^3} \end{cases}$

Варіант № 7

1. $S(t) = \ln(2t^3+3t^2)$
2. $S(t) = \sin 3t\cos\dfrac{t}{3}$
3. $y = \dfrac{\sin x}{1+\ln\sin x}$
4. $(y^3-x^3)^2 - x^2y + y - x = 0$
5. $\begin{cases} x = 2\cos t - \cos 2t \\ y = 2\sin t - \sin 2t \end{cases}$

Варіант № 8

1. $y = 5(tgx - x^2)$
2. $y = (x^4+1)e^{6x}$
3. $y = \ln\dfrac{x^2}{1-x^2}$
4. $(x^2+1)^2 + (y^2+1)^2 - xy = 0$
5. $\begin{cases} x = 3t - \sin 3t^2 \\ y = \sin^2 3t \end{cases}$

Варіант № 9

1. $y = (7^{2x} - 3)^5$
2. $y = e^x(x^3 + 3x^2)$
3. $y = \dfrac{3+2x}{3-2x}$
4. $e^{-\frac{y}{x}} + \ln y = 2$
5. $\begin{cases} x = \dfrac{4-t}{1+t} \\ y = \dfrac{t^3}{2-t^3} \end{cases}$

Варіант № 10

1. $y = \log_2(1-2x)$
2. $y = ctg(x\sin x)$
3. $z(t) = \dfrac{e^t}{1-e^t}$
4. $x^2 + y^2 + \arcsin y + y arctg 2x = 0$
5. $\begin{cases} x = \ln(t^5 + 3) \\ y = \dfrac{t^2}{t^5+3} \end{cases}$

Варіант № 11

1. $y = x + \dfrac{1}{2}\cos 2x$
2. $y = e^x \ln\sin x$
3. $r(\varphi) = \dfrac{\varphi}{1-\varphi^2}$
4. $(y^2 + x)^3 + (x^2 - 3y)^3 = 0$
5. $\begin{cases} x = t + \dfrac{1}{2}\cos 2t \\ y = \sin^3 2t \end{cases}$

Варіант № 12

1. $y = \arcsin\dfrac{3}{x}$
2. $y = xe^{1-\cos x}$
3. $y = \dfrac{x^2}{3x+1}$
4. $x^3y^2 + \sin y + (x-y)^2 = 0$
5. $\begin{cases} x = te^t \\ y = te^{-t} \end{cases}$

Варіант № 13

1. $y = 3 + 3e^{2x}$
2. $y = \sqrt{x} arctg\sqrt{x}$
3. $y = \dfrac{\sin x}{x}$
4. $\sqrt[3]{\dfrac{x^2}{2}} + \sqrt[3]{\dfrac{y^2}{2}} = 5$
5. $\begin{cases} x = t^3 - 3\pi \\ y = t^3 - 6arctgt \end{cases}$

Варіант № 14

1. $y = 2\cos\varphi + \cos 2\varphi$
2. $y = x^2 ctg\dfrac{x}{4}$
3. $y = \dfrac{x^2}{1+5x}$
4. $\ln y + \dfrac{x^2}{y} = 3$
5. $\begin{cases} x = \arccos(t^3 + 1) \\ y = \arcsin 5t \end{cases}$

Варіант № 15

1. $y = 6\cos^2 x + 7$
2. $r(\varphi) = \varphi^2\sqrt{\varphi^2 - 3}$
3. $S(t) = \dfrac{2t}{t+1}$
4. $y^3 + \sqrt[3]{x} = \arcsin y$
5. $\begin{cases} x = \dfrac{1}{t} - t \\ y = \sqrt{t^2+1} \end{cases}$

Варіант № 16

1. $y = \log_5(x^2 - 4x)$
2. $y = (1 + x^2) arctgx$
3. $y = \dfrac{x^3}{1-x^2}$
4. $y - \cos^3 y + \sin^3 x = 0$
5. $\begin{cases} x = \cos t + t\sin t \\ y = \sin t + t\cos t \end{cases}$

Варіант № 17

1. $y = 3^{\ln x} + 3\ln x$
2. $S(t) = e^t(1-t)$
3. $y = \dfrac{1-x^2}{1+x^2}$
4. $\sin(x+\sqrt{y}) = y^2 + 1$
5. $\begin{cases} x = t\sin t \\ y = \dfrac{t}{\cos t} \end{cases}$

Варіант № 18

1. $r(\varphi) = \dfrac{1}{4}\varphi^4 + \dfrac{1}{3}\varphi^3$
2. $y = \cos\dfrac{x}{3}\sin\dfrac{\pi}{2}$
3. $S(t) = \dfrac{t^3}{t+2}$
4. $2^{x+y} = x + 10y$
5. $\begin{cases} x = 3e^{5t} \\ y = 5\ln t \end{cases}$

Варіант № 19

1. $y = (5x^2 - 3x)^4$
2. $y = x\arcsin\dfrac{x}{3}$
3. $y = \dfrac{2x}{1-x^2}$
4. $xe^y + y^2 = 10$
5. $\begin{cases} x = t + \cos t \\ y = \sqrt{tgt} \end{cases}$

Варіант № 20

1. $y = 9\arcsin\dfrac{x}{3}$
2. $S(t) = e^{2t}\sin 3t$
3. $r(\varphi) = \dfrac{1+\cos 3\varphi}{\sin 2\varphi}$
4. $4x - y^4 = \cos(xy^2)$
5. $\begin{cases} x = 3t^2 + 1 \\ y = arctg\sqrt{t} \end{cases}$

Варіант № 21

1. $y = (\sqrt[3]{4x^2} + 1)^2$
2. $y = \sqrt{1+x^2}\,arctgx$
3. $y = \dfrac{2x}{1-x}$
4. $x + tgy = 2^x + y^2$
5. $\begin{cases} x = \sqrt{1+3t} \\ y = t^2\sin t \end{cases}$

Варіант № 22

1. $y = \cos\sqrt{4x+1}$
2. $r(\varphi) = \varphi\sqrt{9-\varphi^2}$
3. $y = \dfrac{3x^2}{1-x^3}$
4. $\arccos y + xy^2 = 1$
5. $\begin{cases} x = \ln^3 t \\ y = t^2 + ctg\sqrt{t} \end{cases}$

Варіант № 23

1. $r(\varphi) = 3\cos^2\varphi - \cos^3\varphi$
2. $y = x7^{\sqrt{x}}$
3. $S(t) = \dfrac{3t}{1-t^3}$
4. $arctg\dfrac{x}{y} + \sin(xy) = y^3$
5. $\begin{cases} x = te^t \\ y = \arcsin t + \sin t \end{cases}$

Варіант № 24

1. $y = 10^{5x-4}$
2. $y = e^x(\sin 2x + \cos 2x)$
3. $y = \dfrac{x}{1+8x^2}$
4. $arctgy = 2x + \sqrt{y}$
5. $\begin{cases} x = 2 + \sqrt{\sin t} \\ y = t^2\cos t \end{cases}$

Варіант № 25

1. $f(x)=x^3-12\sqrt{x}$
2. $f(t)=(t^3+1)e^{2t}$
3. $y=\dfrac{3x^2-1}{x^3}$
4. $arctgy=x\sin y$
5. $\begin{cases} x=2t\sin t \\ y=3\cos^2 t \end{cases}$

Варіант № 26

1. $S(t)=5tg\dfrac{t}{5}+tg\dfrac{\pi}{16}$
2. $y=e^x\sqrt{1-e^{2x}}$
3. $r(\varphi)=\dfrac{1-\sin\varphi}{1+\sin\varphi}$
4. $y^3+xy=1$
5. $\begin{cases} x=\sin t+\cos t \\ y=tgt+ctgt \end{cases}$

Варіант № 27

1. $y=\arccos 7x^2+3$
2. $y=e^{3x}\sqrt{1+e^{2x}}$
3. $y=\dfrac{x^2}{\ln x}$
4. $\sqrt{x-y^3}=2\sin^3 x$
5. $\begin{cases} x=5\cos^2 t+1 \\ y=2tgt-3 \end{cases}$

Варіант № 28

1. $y=\dfrac{1}{4}x^8+6\sqrt{x}-7x$
2. $S(t)=t^2e^{-2t}$
3. $f(t)=2t^3(t^2-4)^{-1}$
4. $tg(xy)=3\cos(x\sqrt{y})$
5. $\begin{cases} x=\sqrt{1+2t} \\ y=3t^2\cos^2\sqrt{t} \end{cases}$

Варіант № 29

1. $y=\dfrac{\pi}{x}+\ln 2$
2. $y=(1+4x^2)arctg2x$
3. $y=\dfrac{3-x^2}{x+2}$
4. $(x^2+y^2)+\cos\dfrac{x+y}{x}=5$
5. $\begin{cases} x=\arcsin t \\ y=3t^3\ln t \end{cases}$

Варіант № 30

1. $y=\dfrac{x^2}{2}+\dfrac{2}{x}$
2. $y=e^{3x}(2\cos 5x-3\sin 5x)$
3. $y=\dfrac{1+x^3}{2-x^2}$
4. $\sqrt{\sin y}+\cos^2(xy^2)=0$
5. $\begin{cases} x=t^3+5\sin t \\ y=t\cos 3t \end{cases}$

Завдання 1.6 Провести повне дослідження функцій і побудувати їх графік.

Варіант № 1

$y=\dfrac{x}{x^2+1}$

Варіант № 2

$y=(x-2)\sqrt[3]{x^2}$

Варіант № 3

$y=\dfrac{x}{(x-1)^2}$

Варіант № 4

$y=\dfrac{2x-1}{(x-1)^2}$

Варіант № 5

$y=\dfrac{x^2}{x^2-1}$

Варіант № 6

$y=\dfrac{x^3}{2(x+1)^2}$

Варіант № 7

$y=\dfrac{x^3+16}{x}$

Варіант № 8

$y=\left(\dfrac{x+2}{x-1}\right)^2$

Варіант № 9

$y=\dfrac{x^3-1}{4x^2}$

Варіант № 10

$$y=\frac{2}{x^2+x+1}$$

Варіант № 11

$$y=\frac{x^3}{x^2+2x+3}$$

Варіант №12

$$y=x+\frac{x}{3x-1}$$

Варіант № 13

$$y=\frac{x^3-8}{2x^2}$$

Варіант № 14

$$y=\frac{4x}{4+x^2}$$

Варіант № 15

$$y=\sqrt[3]{1-x^2}$$

Варіант № 16

$$y=\frac{1}{2x+x^2}$$

Варіант № 17

$$y=\sqrt[3]{6x^2-x^3}$$

Варіант № 18

$$y=\frac{x^3}{x^2+9}$$

Варіант № 19

$$y=\frac{4x^3+5}{x}$$

Варіант № 20

$$y=3\sqrt[3]{x^2}-x$$

Варіант № 21

$$y=\frac{x^2+1}{x}$$

Варіант № 22

$$y=3\sqrt[3]{x^2}+2x$$

Варіант № 23

$$y=\frac{x^2-2x+2}{x-1}$$

Варіант № 24

$$y=\frac{x^2}{x^2+4}$$

Варіант № 25

$$y=\frac{8}{x^2(x-4)}$$

Варіант № 26

$$y=\frac{x^2-5}{x-3}$$

Варіант № 27

$$y=\frac{x}{\sqrt[3]{x^2-1}}$$

Варіант № 28

$$y=\frac{x^3+1}{x^2}$$

Варіант № 29

$$y=\frac{x-1}{x^2-2x}$$

Варіант № 30

$$y=\frac{x^4+3}{x}$$

Зразок виконання контрольної роботи №1

Завдання 1.1 Розв'язати систему лінійних рівнянь

$$\begin{cases}3x_1-3x_2+2x_3=2;\\4x_1-5x_2+2x_3=1;\\5x_1-6x_2+4x_3=3.\end{cases}$$

1) методом Крамера;
2) за допомогою оберненої матриці.

Виконати перевірку.

Розв'язання.

1) Розв'яжемо систему рівнянь методом Крамера. Для цього обчислюємо методом трикутників визначники: Δ- головний визначник системи; Δx_1, $\Delta x_2, \Delta x_3$ – додаткові визначники системи (визначники, що утворюються з головного визначника послідовною заміною першого, другого й третього стовпця відповідно стовпцем вільних членів системи рівнянь).

$$\Delta=\begin{vmatrix}3 & -3 & 2\\4 & -5 & 2\\5 & -6 & 4\end{vmatrix}=3\cdot(-5)\cdot4+2\cdot4\cdot(-6)+2\cdot5\cdot(-3)-2\cdot(-5)\cdot5-3\cdot2\cdot(-6)-4\cdot4\cdot(-3)=-4;$$

$$\Delta x_1 = \begin{vmatrix} 2 & -3 & 2 \\ 1 & -5 & 2 \\ 3 & -6 & 4 \end{vmatrix} = 2\cdot(-5)\cdot 4 + 2\cdot 1\cdot(-6) + 3\cdot 2\cdot(-3) - 2\cdot(-5)\cdot 3 - 2\cdot 2\cdot(-6) - 4\cdot 1\cdot(-3) = -4;$$

$$\Delta x_2 = \begin{vmatrix} 3 & 2 & 2 \\ 4 & 1 & 2 \\ 5 & 3 & 4 \end{vmatrix} = 3\cdot 1\cdot 4 + 2\cdot 4\cdot 3 + 5\cdot 2\cdot 2 - 2\cdot 1\cdot 5 - 3\cdot 3\cdot 2 - 4\cdot 4\cdot 2 = -4;$$

$$\Delta x_3 = \begin{vmatrix} 3 & -3 & 2 \\ 4 & -5 & 1 \\ 5 & -6 & 3 \end{vmatrix} = 3\cdot(-5)\cdot 3 + 2\cdot 4\cdot(-6) + 5\cdot 1\cdot(-3) - 2\cdot(-5)\cdot 5 - 3\cdot 1\cdot(-6) - 3\cdot 4\cdot(-3) = -4,$$

тоді $x_1 = \dfrac{\Delta x_1}{\Delta} = \dfrac{-4}{-4} = 1$, $x_2 = \dfrac{\Delta x_2}{\Delta} = \dfrac{-4}{-4} = 1$, $x_3 = \dfrac{\Delta x_3}{\Delta} = \dfrac{-4}{-4} = 1$.

2) Розв'яжемо систему рівнянь за допомогою оберненої матриці. Для цього запишемо систему в матричній формі: $A \cdot X = B$,

де $A = \begin{pmatrix} 3 & -3 & 2 \\ 4 & -5 & 2 \\ 5 & -6 & 4 \end{pmatrix}$, $X = \begin{pmatrix} x_1 \\ x_2 \\ x_3 \end{pmatrix}$, $B = \begin{pmatrix} 2 \\ 1 \\ 3 \end{pmatrix}$

(A – матриця коефіцієнтів системи, X– стовпець невідомих, B – стовпець вільних членів).

Розв'язок системи знаходимо за формулою $X = A^{-1} \cdot B$, де A^{-1}– матриця, що є оберненою до матриці системи. Оскільки матриця А – квадратна та визначник матриці $\Delta = \det A = -4 \neq 0$, отже, обернена матриця A^{-1} існує та знаходиться за формулою

$$A^{-1} = \frac{1}{\Delta} \cdot \begin{pmatrix} A_{11} & A_{21} & A_{31} \\ A_{12} & A_{22} & A_{32} \\ A_{13} & A_{23} & A_{33} \end{pmatrix}, \text{ де } A_{ij} = (-1)^{i+j} M_{ij},$$

де M_{ij} - мінор, що відповідає елементу a_{ij} матриці А.

Обчислимо алгебраїчні доповнення A_{ij} для кожного елементу матриці A:

$$A_{11} = (-1)^{1+1} \cdot \begin{vmatrix} -5 & 2 \\ -6 & 4 \end{vmatrix} = -8; \quad A_{21} = (-1)^{2+1} \cdot \begin{vmatrix} -3 & 2 \\ -6 & 4 \end{vmatrix} = 0; \quad A_{31} = (-1)^{3+1} \cdot \begin{vmatrix} -3 & 2 \\ -5 & 2 \end{vmatrix} = 4;$$

$$A_{12} = (-1)^{1+2} \cdot \begin{vmatrix} 4 & 2 \\ 5 & 4 \end{vmatrix} = -6; \quad A_{22} = (-1)^{2+2} \cdot \begin{vmatrix} 3 & 2 \\ 5 & 4 \end{vmatrix} = 2; \quad A_{32} = (-1)^{3+2} \cdot \begin{vmatrix} 3 & 2 \\ 4 & 2 \end{vmatrix} = 2;$$

$$A_{13} = (-1)^{1+3} \cdot \begin{vmatrix} 4 & -5 \\ 5 & -6 \end{vmatrix} = 1; \quad A_{23} = (-1)^{2+3} \cdot \begin{vmatrix} 3 & -3 \\ 5 & -6 \end{vmatrix} = 3; \quad A_{33} = (-1)^{3+3} \cdot \begin{vmatrix} 3 & -3 \\ 4 & -5 \end{vmatrix} = -3.$$

Тоді $X = \dfrac{1}{-4} \cdot \begin{pmatrix} -8 & 0 & 4 \\ -6 & 2 & 2 \\ 1 & 3 & -3 \end{pmatrix} \cdot \begin{pmatrix} 2 \\ 1 \\ 3 \end{pmatrix} = \dfrac{1}{-4} \cdot \begin{pmatrix} -8\cdot 2 + 0\cdot 1 + 4\cdot 3 \\ -6\cdot 2 + 2\cdot 1 + 2\cdot 3 \\ 1\cdot 2 + 3\cdot 1 + (-3)\cdot 3 \end{pmatrix} = \dfrac{1}{-4} \cdot \begin{pmatrix} -4 \\ -4 \\ -4 \end{pmatrix} = \begin{pmatrix} 1 \\ 1 \\ 1 \end{pmatrix}$.

Аналогічна відповідь була одержана при розв'язанні системи методом Крамера: $x_1 = x_2 = x_3 = 1$.

Виконаємо перевірку одержаного результату, підставляючи значення змінних у вихідну систему: $\begin{cases} 3\cdot 1 - 3\cdot 1 + 2\cdot 1 = 2; \\ 4\cdot 1 - 5\cdot 1 + 2\cdot 1 = 1; \\ 5\cdot 1 - 6\cdot 1 + 4\cdot 1 = 3, \end{cases}$ $\begin{cases} 2 = 2; \\ 1 = 1; \\ 3 = 3. \end{cases}$

Відповідь: $x_1 = 1$, $x_2 = 1$, $x_3 = 1$.

Завдання 1.2

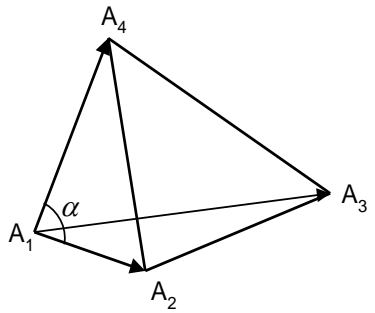

Рисунок 1.1

Розв'язання.

Задана піраміда, координатами вершин якої є $A_1(1; -2; 1)$, $A_2(0; 0; 4)$, $A_3(1; 4; 2)$, $A_4(2; 0; 0)$. Методами векторної алгебри обчислити:

1) довжину ребра A_1A_2;
2) кут між ребрами A_1A_2 і A_1A_4;
3) проекцію вектора $\overrightarrow{A_1A_3}$ на вектор $\overrightarrow{A_1A_4}$;
4) площу грані $A_1A_2A_3$;
5) об'єм піраміди (рис. 1.1).

1 Знайдемо координати вектора $\overrightarrow{A_1A_2}$:

$$\overrightarrow{A_1A_2} = \left(x_{A_2} - x_{A_1}; y_{A_2} - y_{A_1}; z_{A_2} - z_{A_1}\right) = \overrightarrow{(0-1; 0-(-2); 4-1)} = \overrightarrow{(-1; 2; 3)}.$$

Тоді довжина ребра A_1A_2 піраміди буде дорівнювати модулю вектора $\overrightarrow{A_1A_2}$:

$$\left|\overrightarrow{A_1A_2}\right| = \sqrt{(-1)^2 + 2^2 + 3^2} = \sqrt{14} \text{ (одиниць).}$$

2 Позначимо кут між ребрами A_1A_2 і A_1A_4 через α, тоді

$$\cos\alpha = \frac{\overrightarrow{A_1A_2} \cdot \overrightarrow{A_1A_4}}{\left|\overrightarrow{A_1A_2}\right| \cdot \left|\overrightarrow{A_1A_4}\right|}.$$

Координати вектора $\overrightarrow{A_1A_4} = \overrightarrow{(2-1; 0-(-2); 0-1)} = \overrightarrow{(1; 2; -1)}$,

$$\left|\overrightarrow{A_1A_4}\right| = \sqrt{1^2 + 2^2 + (-1)^2} = \sqrt{6} \text{ (од).}$$

Скалярний добуток $\overrightarrow{A_1A_2} \cdot \overrightarrow{A_1A_4} = (-1)\cdot 1 + 2\cdot 2 + 3\cdot(-1) = 0$.

Отже, $\cos\alpha = \dfrac{0}{\sqrt{14}\cdot\sqrt{6}} = 0 \Rightarrow \alpha = 90^\circ$, тобто ребра A_1A_2 і A_1A_4 перпендикулярні.

3 Координати векторів

$$\overrightarrow{A_1A_4} = \overrightarrow{(2-1; 0-(-2); 0-1)} = \overrightarrow{(1; 2; -1)}, \ \overrightarrow{A_1A_3} = \overrightarrow{(1-1; 4-(-2); 2-1)} = \overrightarrow{(0; 6; 1)}.$$

Обчислюємо проекцію вектора $\overrightarrow{A_1A_3}$ на вектор $\overrightarrow{A_1A_4}$ за формулою:

$$пр_{\overrightarrow{A_1A_4}} \overrightarrow{A_1A_3} = \frac{\overrightarrow{A_1A_3} \cdot \overrightarrow{A_1A_4}}{\left|\overrightarrow{A_1A_4}\right|} = \frac{1\cdot 0 + 2\cdot 6 + (-1)\cdot 1}{\sqrt{1^2 + 2^2 + (-1)^2}} = \frac{11}{\sqrt{6}}.$$

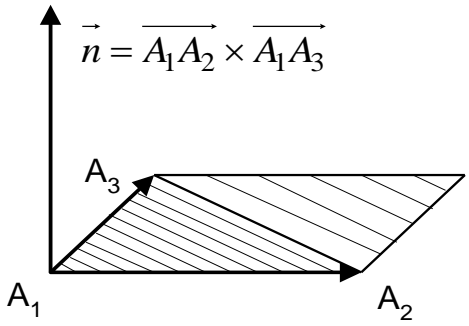

Рисунок 1.2

4 Оскільки векторним добутком векторів є вектор, довжина якого дорівнює площі паралелограма, побудованого на цих векторах у якості сторін, тоді площа грані $A_1A_2A_3$ дорівнює половині векторного добутку векторів $\overrightarrow{A_1A_2}$ і $\overrightarrow{A_1A_3}$ (рис. 1.2), тобто $S = \frac{1}{2}\left|\vec{n}\right|$. Вектор $\overrightarrow{A_1A_3} = \overrightarrow{(1-1;\ 4-(-2);\ 2-1)} = \overrightarrow{(0;\ 6;\ 1)}$.

Координати вектора $\vec{n}$ визначимо, користуючись теоремою Лапласа про розвинення визначника за елементами першого рядку.

$$\vec{n} = \overrightarrow{A_1A_2} \times \overrightarrow{A_1A_3} = \begin{vmatrix} \vec{i} & \vec{j} & \vec{k} \\ -1 & 2 & 3 \\ 0 & 6 & 1 \end{vmatrix} = \vec{i} \cdot \begin{vmatrix} 2 & 3 \\ 6 & 1 \end{vmatrix} - \vec{j} \cdot \begin{vmatrix} -1 & 3 \\ 0 & 1 \end{vmatrix} + \vec{k} \cdot \begin{vmatrix} -1 & 2 \\ 0 & 6 \end{vmatrix} = -16\vec{i} + \vec{j} - 6\vec{k},$$

тобто $\vec{n}(-16; 1; -6)$; $\left|\vec{n}\right| = \sqrt{(-16)^2 + 1^2 + (-6)^2} = \sqrt{256+1+36} = \sqrt{293}$.

Таким чином, $S_{A_1A_2A_3} = \frac{1}{2}\sqrt{293}$ (кв.од.).

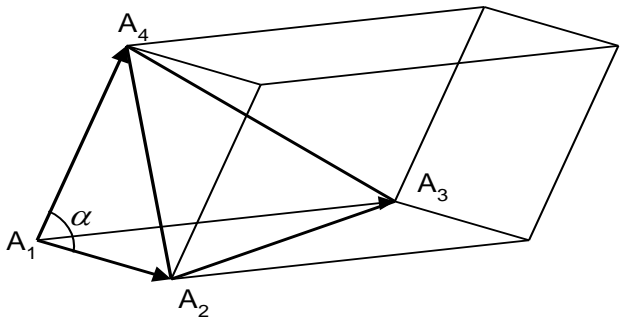

Рисунок 1.3

5 Мішаним добутком векторів є число, що дорівнює об'єму паралелепіпеда, який побудований на цих векторах, а об'єм тетраедра дорівнює шостої частини об'єму цього паралелепіпеда (рис. 1.3).

Таким чином, об'єм піраміди обчислюється за формулою

$$V = \frac{1}{6} \cdot \left| \overrightarrow{A_1A_2}\ \overrightarrow{A_1A_3}\ \overrightarrow{A_1A_4} \right|.$$

Обчислюємо мішаний добуток векторів $\overrightarrow{A_1A_2}\ \overrightarrow{A_1A_3}\ \overrightarrow{A_1A_4}$:

$$\overrightarrow{A_1A_2}\ \overrightarrow{A_1A_3}\ \overrightarrow{A_1A_4} = \begin{vmatrix} x_2 - x_1 & y_2 - y_1 & z_2 - z_1 \\ x_3 - x_1 & y_3 - y_1 & z_3 - z_1 \\ x_4 - x_1 & y_4 - y_1 & z_4 - z_1 \end{vmatrix} = \begin{vmatrix} -1 & 2 & 3 \\ 0 & 6 & 1 \\ 1 & 2 & -1 \end{vmatrix} = (-1)^{1+1} \cdot (-1) \cdot \begin{vmatrix} 6 & 1 \\ 2 & -1 \end{vmatrix} +$$

$$+ (-1)^{3+1} \cdot 1 \cdot \begin{vmatrix} 2 & 3 \\ 6 & 1 \end{vmatrix} = 8 - 16 = -8;$$

$$\left| \overrightarrow{A_1A_2}\ \overrightarrow{A_1A_3}\ \overrightarrow{A_1A_4} \right| = \left| -8 \right| = 8 \quad \Rightarrow \quad V = \frac{1}{6} \cdot 8 = 1\frac{1}{3} \text{ (куб.од.)}.$$

Завдання 1.3

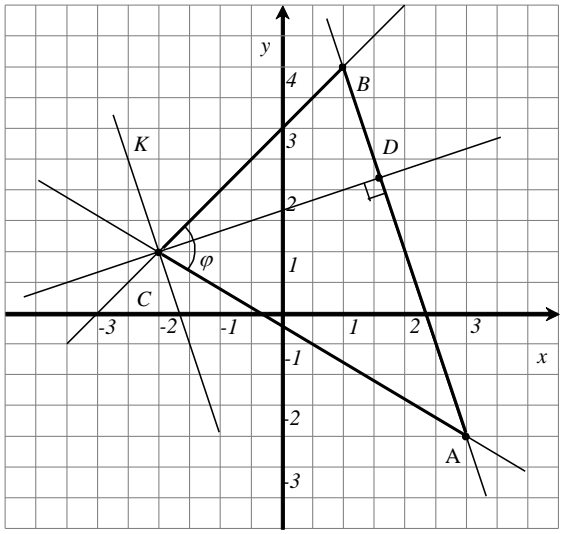

Рисунок 1.4

Розв'язання.

Задано координати вершин трикутника *ABC: A*(3;-2), *B*(1;4), *C*(-2;1). Методами аналітичної геометрії

1) скласти рівняння сторони АВ;

2) скласти рівняння висоти, яка проведена із вершини *C*;

3) обчислити довжину висоти, яка проведена із вершини *C*;

4) скласти рівняння прямої, яка проходить через центр ваги трикутника паралельно до сторони *AC*;

5) обчислити площу трикутника;

6) знайти внутрішній кут трикутника при вершині *C* (рис. 1.4).

1 Запишемо рівняння прямої, що проходить через дві точки $A(x_1,y_1)$ і $B(x_2,y_2)$: $\frac{x-x_1}{x_2-x_1}=\frac{y-y_1}{y_2-y_1}$.

Для $A(3;-2)$, $B(1;4)$ маємо: $\frac{x-3}{1-3}=\frac{y-(-2)}{4-(-2)} \Rightarrow \frac{x-3}{-2}=\frac{y+2}{6}; \Rightarrow$ $-3(x-3)=y+2 \Rightarrow 3x+y-7=0$ – загальне рівняння прямої *AB*;

$y=-3x+7$ – рівняння прямої *AB* з кутовим коефіцієнтом, $k_{AB}=-3$.

2 Складаємо рівняння прямої $CD \perp AB$.

Із умови перпендикулярності прямих $k_{CD}=-\frac{1}{k_{AB}} \Rightarrow k_{CD}=\frac{1}{3}$.

Запишемо рівняння прямої з кутовим коефіцієнтом, що проходить через точку $C(x_0;y_0)$: $y-y_0=k(x-x_0)$.

Для *C*(-2;1) маємо: $y-1=\frac{1}{3}(x+2)$, т.е. $x-3y+5=0$ – загальне рівняння прямої *CD*.

3 Довжину висоти *CD* знайдемо як відстань від точки $C(x_0;y_0)$ до прямої *AB* за формулою $d=\frac{|Ax_0+By_0+C|}{\sqrt{A^2+B^2}}$, де $Ax+By+C=0$ – рівняння прямої *AB*.

$$d=\frac{|3\cdot(-2)+1-7|}{\sqrt{3^2+1^2}}=\frac{12}{\sqrt{10}}=\frac{6\sqrt{10}}{5}\ \text{(од.)}.$$

4 Координати точки M – центра ваги трикутника обчислюємо як середнє арифметичне координат його вершин:

$$x_M=\frac{x_A+x_B+x_C}{3},\quad y_M=\frac{y_A+y_B+y_C}{3}.$$

$$x_M=\frac{3+1-2}{3}=\frac{2}{3},\quad y_M=\frac{-2+4+1}{3}=1,\ \text{тобто}\ M\left(\frac{2}{3};1\right).$$

Кутовий коефіцієнт прямої AC: $k_{AC}=\frac{y_C-y_A}{x_C-x_A}$, $k_{AC}=\frac{1+2}{-2-3}=-\frac{3}{5}$.

Кутовий коефіцієнт прямої, що паралельна прямій AC, також дорівнює $-\frac{3}{5}$.

Таким чином, рівняння прямої, що проходить через точку $M\left(\frac{2}{3};1\right)$ і має кутовий коефіцієнт $k=-\frac{3}{5}$, буде мати вигляд: $y-1=-\frac{3}{5}(x-\frac{2}{3})$;

$3x+5y-7=0$ – загальне рівняння шуканої прямої.

5 Для обчислення площі трикутника знайдемо довжину сторони АВ:

$$AB=\sqrt{(1-3)^2+(4+2)^2}=\sqrt{40}=2\sqrt{10}.$$

Тоді $S_\Delta=\frac{1}{2}\cdot 2\sqrt{10}\cdot\frac{6\sqrt{10}}{5}=12$ (кв. од.).

6 Тангенс кута φ (кута між прямими AC і BC) знаходимо за формулою

$$tg\varphi=\frac{k_{BC}-k_{AC}}{1+k_{BC}\cdot k_{AC}}.$$

$$k_{AC}=-\frac{3}{5};\quad k_{BC}=\frac{y_C-y_B}{x_C-x_B}=\frac{1-4}{-2-1}=1\ \Rightarrow\ tg\varphi=\frac{1+\frac{3}{5}}{1-1\cdot\frac{3}{5}}=4,\quad \varphi=arctg\,4\approx 76^\circ.$$

Завдання 1.4 Задана піраміда, координатами вершин якої є точки $A_1(3;-4;2)$, $A_2(4;1;-3)$, $A_3(2;-1;-2)$, A_4 (-1;2;1). Потрібно:

1) скласти рівняння ребра A_1A_2;
2) скласти рівняння площини $A_1A_2\,A_3$;
3) скласти рівняння висоти, що опущена із вершини A_4 на площину $A_1A_2\,A_3$;
4) обчислити кут між ребром A_1A_4 і гранню $A_1A_2\,A_3$.

Розв'язання.

1 Запишемо рівняння прямої, що проходить через дві точки $A(x_1,y_1,z_1)$ і $B(x_2,y_2,z_2)$: $\frac{x-x_1}{x_2-x_1}=\frac{y-y_1}{y_2-y_1}=\frac{z-z_1}{z_2-z_1}$.

Для $A_1(3;-4;2)$, $A_2(4;1;-3)$ маємо: $\frac{x-3}{4-3}=\frac{y-(-4)}{1-(-4)}=\frac{z-2}{-3-2}\ \Rightarrow\ \frac{x-3}{1}=\frac{y+4}{5}=\frac{z-2}{-5}$.

2 Рівняння площини, що проходить через три задані точки: $A_1(x_1;\, y_1;\, z_1)$, $A_2(x_2;\, y_2;\, z_2)$, $A_3(x_3;\, y_3;\, z_3)$, знаходять за формулою

$$\begin{vmatrix} x-x_1 & y-y_1 & z-z_1 \\ x_2-x_1 & y_2-y_1 & z_2-z_1 \\ x_3-x_1 & y_3-y_1 & z_3-z_1 \end{vmatrix} = 0.$$

Підставимо координати заданих точок у вищенаведене рівняння:

$$\begin{vmatrix} x-3 & y+4 & z-2 \\ 4-3 & 1+4 & -3-2 \\ 2-3 & -1+4 & -2+4 \end{vmatrix} = 0; \qquad \begin{vmatrix} x-3 & y+4 & z-2 \\ 1 & 5 & -5 \\ -1 & 3 & 2 \end{vmatrix} = 0.$$

Запишемо розвинення визначника за елементами першого рядку:

$$(x-3)\begin{vmatrix} 5 & -5 \\ 3 & 2 \end{vmatrix} - (y+4)\begin{vmatrix} 1 & -5 \\ -1 & 2 \end{vmatrix} + (z-2)\begin{vmatrix} 1 & 5 \\ -1 & 3 \end{vmatrix} = 0;$$

$$25(x-3)+3(y+4)+8(z-2)=0;$$

$25x+3y+8z-79=0$ – рівняння площини $A_1A_2A_3$.

3 Канонічні рівняння прямої, що проходить через задану точку $M(x_0;\, y_0;\, z_0)$ з напрямним вектором $\vec{s}(m;\, n;\, p)$, має вигляд

$$\frac{x-x_0}{m} = \frac{y-y_0}{n} = \frac{z-z_0}{p}.$$

Нормальний вектор площини $A_1A_2A_3$ $\vec{n}(25;3;8)$ є напрямним вектором висоти, що опущена із вершини A_4 на площину A_1A_2 A_3, тобто $\vec{s}(m;\, n;\, p)=(25;3;8)$, тоді рівняння висоти має вигляд:

$$\frac{x+1}{25} = \frac{y-2}{3} = \frac{z-1}{8}.$$

4 Знаходимо кут між ребром A_1A_4 і гранню A_1A_2 A_3 за формулою

$$\sin\varphi = \frac{|Am+Bn+Cp|}{\sqrt{A^2+B^2+C^2}\cdot\sqrt{m^2+n^2+p^2}}.$$

Через те, що нормальний вектор площини $\vec{n}(25;3;8)$ і напрямний вектор прямої $\vec{s}(m;\, n;\, p)=(-4;\, 6;\, -1)$, маємо

$$\sin\varphi = \frac{|25\cdot(-4)+3\cdot 6+8\cdot(-1)|}{\sqrt{625+9+64}\cdot\sqrt{16+36+1}} = \frac{90}{\sqrt{698}\cdot\sqrt{53}} = 0{,}47.$$

Завдання 1.5 Визначити похідні першого порядку функцій.

1. $y=\frac{x}{2}\sqrt{2-x^2}+\arcsin\frac{x}{\sqrt{2}}$

2. $y=\ln\sqrt[3]{1+x^2}$

3. $y=\frac{x}{\sqrt{1-x^2}}$

4. $y\sin(x+y)-x=0$

5. $\begin{cases} x=\cos t+t\sin t \\ y=\sin t-t\cos t \end{cases}$

Розв'язання. Використовуючи таблицю похідних та правила диференціювання, знаходимо похідні функцій 1-3.

$$1\quad y'=\left(\frac{x}{2}\right)'\cdot\sqrt{2-x^2}+\left(\frac{x}{2}\right)\cdot\left(\sqrt{2-x^2}\right)'+\left(\arcsin\frac{x}{\sqrt{2}}\right)'=\frac{1}{2}\sqrt{2-x^2}+\frac{x}{2}\cdot\frac{-2x}{2\sqrt{2-x^2}}+$$

$$+\frac{1}{\sqrt{2}}\cdot\frac{1}{\sqrt{1-\frac{x^2}{2}}}=\frac{1}{2}\sqrt{2-x^2}-\frac{x^2}{2\sqrt{2-x^2}}+\frac{1}{\sqrt{2-x^2}}=\frac{2-x^2-x^2+2}{2\sqrt{2-x^2}}=\frac{4-2x^2}{2\sqrt{2-x^2}}=\frac{2-x^2}{\sqrt{2-x^2}}=\sqrt{2-x^2}.$$

$$2\quad y'=\frac{1}{\sqrt[3]{1+x^2}}\cdot\left(\sqrt[3]{1+x^2}\right)'=\frac{1}{\sqrt[3]{1+x^2}}\cdot\frac{1}{3}\left(1+x^2\right)^{-\frac{2}{3}}\cdot(1+x^2)'=\frac{2x}{3(1+x^2)}.$$

$$3\quad y'=\frac{(x)'\cdot\sqrt{1-x^2}-x(\sqrt{1-x^2})'}{1-x^2}=\frac{\sqrt{1-x^2}-x\cdot\frac{(1-x^2)'}{2\sqrt{1-x^2}}}{1-x^2}=\frac{\sqrt{1-x^2}-x\cdot\frac{(-2x)}{2\sqrt{1-x^2}}}{1-x^2}=$$

$$=\frac{\sqrt{1-x^2}+\frac{x^2}{\sqrt{1-x^2}}}{1-x^2}=\frac{1-x^2+x^2}{\sqrt{(1-x^2)^3}}=\frac{1}{\sqrt{(1-x^2)^3}}.$$

4 Для знаходження похідної неявної функції $y\sin(x+y)-x=0$ диференціюємо обидві частини рівності по x:

$$y'\cdot\sin(x+y)+y\cos(x+y)\cdot(1+y')-1=0.$$

Розкриваючи дужки та групуючи доданки відносно y', одержуємо:

$$y'\cdot\sin(x+y)+y\cos(x+y)+y\cdot y'\cos(x+y)=1,$$

$$y'\cdot(\sin(x+y)+y\cdot\cos(x+y))=1-y\cos(x+y),$$

$$y'=\frac{1-y\cos(x+y)}{\sin(x+y)+y\cdot\cos(x+y)}.$$

5 Для знаходження похідної параметрично заданої функції $\begin{cases} x=\cos t+t\sin t \\ y=\sin t-t\cos t \end{cases}$ будемо використовувати формулу $y'_x=\frac{y'_t}{x'_t}$.

Знаходимо похідні по t:

$x'_t=-\sin t+\sin t+t\cos t=t\cos t,$

$y'_t=\cos t-\cos t+t\sin t=t\sin t.$

Тоді шукана похідна буде дорівнювати: $y'_x=\frac{t\sin t}{t\cos t}=tgt.$

Завдання 1.6 Провести повне дослідження функції $y=\dfrac{x^3}{3-x^2}$ та побудувати її графік.

Розв'язання.

Повне дослідження функції рекомендується проводити за такою схемою:

1 Знайти область визначення функції
2 Встановити точки розриву та інтервали неперервності функції
3 Дослідити функцію на парність і непарність.
4 Знайти точки перетину графіка функції з осями координат.
5 Знайти інтервали знакосталості функції.
6 Знайти асимптоти. Дослідити поведінку функції поблизу точок розриву.
7 Знайти інтервали спадання і зростання функції та екстремуми.
8 Знайти інтервали опуклості і вгнутості графіка функції та точки перегину.
9 Побудувати графік функції за результатами дослідження.

Використовуючи запропоновану схему, маємо:

1 Знаходимо $3-x^2\neq 0,\quad x\neq\pm\sqrt{3}$;

$$D(y)=\left(-\infty;-\sqrt{3}\right)\cup\left(-\sqrt{3};\sqrt{3}\right)\cup\left(\sqrt{3};+\infty\right).$$

2 $x=-\sqrt{3}$ і $x=\sqrt{3}$ – точки розриву;
$\left(-\infty;-\sqrt{3}\right)$, $\left(-\sqrt{3};\sqrt{3}\right)$ і $\left(\sqrt{3};+\infty\right)$ – інтервали неперервності функції.

3 $y(-x)=\dfrac{(-x)^3}{3-(-x)^2}=\dfrac{-x^3}{3-x^2}=-y(x)$. Отже, задана функція є непарною. Її графік розташований симетрично відносно початку координат, тому подальші дослідження досить проводити лише для $x\geq 0$.

4 При $x=0$ $y=0$; при $y=0$ $x=0$, тобто графік функції проходить через точку $O(0;0)$ - початок координат.

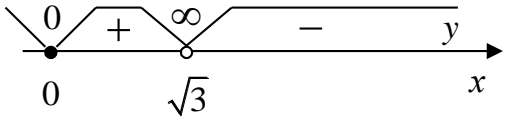

Рисунок 1.5

5 $y=0$ при $x=0$; $y=\infty$ при $x=\pm\sqrt{3}$;
$y>0$ в інтервалі $\left(0;\sqrt{3}\right)$ і $y<0$ в інтервалі $\left(\sqrt{3};+\infty\right)$ (рис. 1.5).

6 $x=\sqrt{3}$ – точка розриву функції.

$$\lim_{x\to\sqrt{3}+0} y=\lim_{x\to\sqrt{3}+0}\frac{x^3}{3-x^2}=\frac{\left(\sqrt{3}+0\right)^3}{3-\left(\sqrt{3}+0\right)^2}=\frac{3\sqrt{3}}{-0}=-\infty;$$

$$\lim_{x\to\sqrt{3}-0} y=\lim_{x\to\sqrt{3}-0}\frac{x^3}{3-x^2}=\lim_{x\to\sqrt{3}-0}\frac{x^3}{\left(\sqrt{3}-x\right)\left(\sqrt{3}+x\right)}=\frac{\left(\sqrt{3}-0\right)^3}{\left(\sqrt{3}-\sqrt{3}+0\right)\left(\sqrt{3}+\sqrt{3}-0\right)}=\frac{3\sqrt{3}}{+0}=+\infty\cdot$$

Отже, $x=\sqrt{3}$ – вертикальна асимптота.

Знаходимо похилі асимптоти $y = kx + b$, де

$$k = \lim_{x\to\pm\infty}\frac{y}{x} = \lim_{x\to\pm\infty}\frac{x^3}{x\cdot\left(3-x^2\right)} = \lim_{x\to\pm\infty}\frac{x^2}{3-x^2} = \left(\frac{\infty}{\infty}\right) = -1;$$

$$b = \lim_{x\to\pm\infty}\left(y-kx\right) = \lim_{x\to\pm\infty}\left(\frac{x^3}{3-x^2}+x\right) = \left(\infty-\infty\right) = \lim_{x\to\pm\infty}\frac{x^3+3x-x^3}{3-x^2} = \lim_{x\to\pm\infty}\frac{3x}{3-x^2} = \left(\frac{\infty}{\infty}\right) = 0,$$

оскільки степінь многочлена чисельника менша степеня многочлена знаменника. Отже, пряма $y = -x$ – похила асимптота.

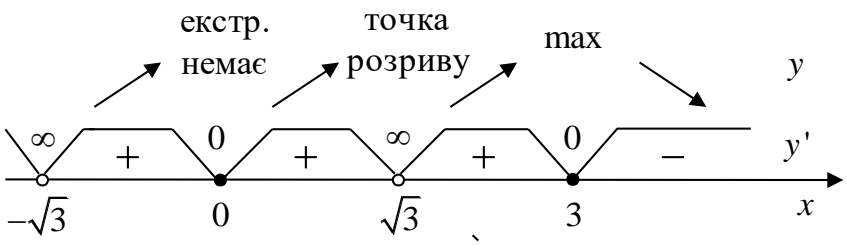

Рисунок 1.6

7 $$y' = \left(\frac{x^3}{3-x^2}\right)' = \frac{3x^2\left(3-x^2\right)-x^3\left(-2x\right)}{\left(3-x^2\right)^2} = \frac{x^2\left(9-3x^2+2x^2\right)}{\left(3-x^2\right)^2} = \frac{x^2\left(9-x^2\right)}{\left(3-x^2\right)^2};$$

$y'(x) = 0$, якщо $x^2\left(9-x^2\right) = 0$, звідки $x = 0$, $x = \pm 3$;

$y'(x) = \infty$, якщо $3 - x^2 = 0$, звідки $x = \pm\sqrt{3}$,

$y_{\max} = y(3) = \dfrac{27}{3-9} = -\dfrac{9}{2}$ (рис. 1.6).

8 $$y'' = \left(\frac{9x^2-x^4}{\left(3-x^2\right)^2}\right)' = \frac{\left(18x-4x^3\right)\left(3-x^2\right)^2-2\left(3-x^2\right)\left(-2x\right)\left(9x^2-x^4\right)}{\left(3-x^2\right)^4} =$$

$$= \frac{2x\left(9-2x^2\right)\left(3-x^2\right)^2+4x\left(3-x^2\right)\left(9x^2-x^4\right)}{\left(3-x^2\right)^4} = \frac{2x\left(3-x^2\right)\left(27-9x^2-6x^2+2x^4+18x^2-2x^4\right)}{\left(3-x^2\right)^4} =$$

$$= \frac{2x\left(27+3x^2\right)}{\left(3-x^2\right)^3} = \frac{6x\left(9+x^2\right)}{\left(3-x^2\right)^3}.$$

$y''(x) = 0$, якщо $x = 0$;

$y''(x) = \infty$ якщо $x = \pm\sqrt{3}$.

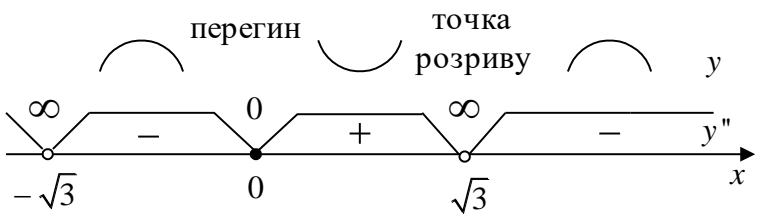

Рисунок 1.7

$y_{перегину} = y(0) = 0$ (рис. 1.7).

Зауважимо, що у зв‘язку з тим, що точка $x=0$ знаходиться на межі півінтервалу $[0;+\infty)$, в якому досліджується функція, виникла необхідність дослідити знак $y'(x)$ і $y''(x)$ на півінтервалі $\left(-\sqrt{3};0\right]$.

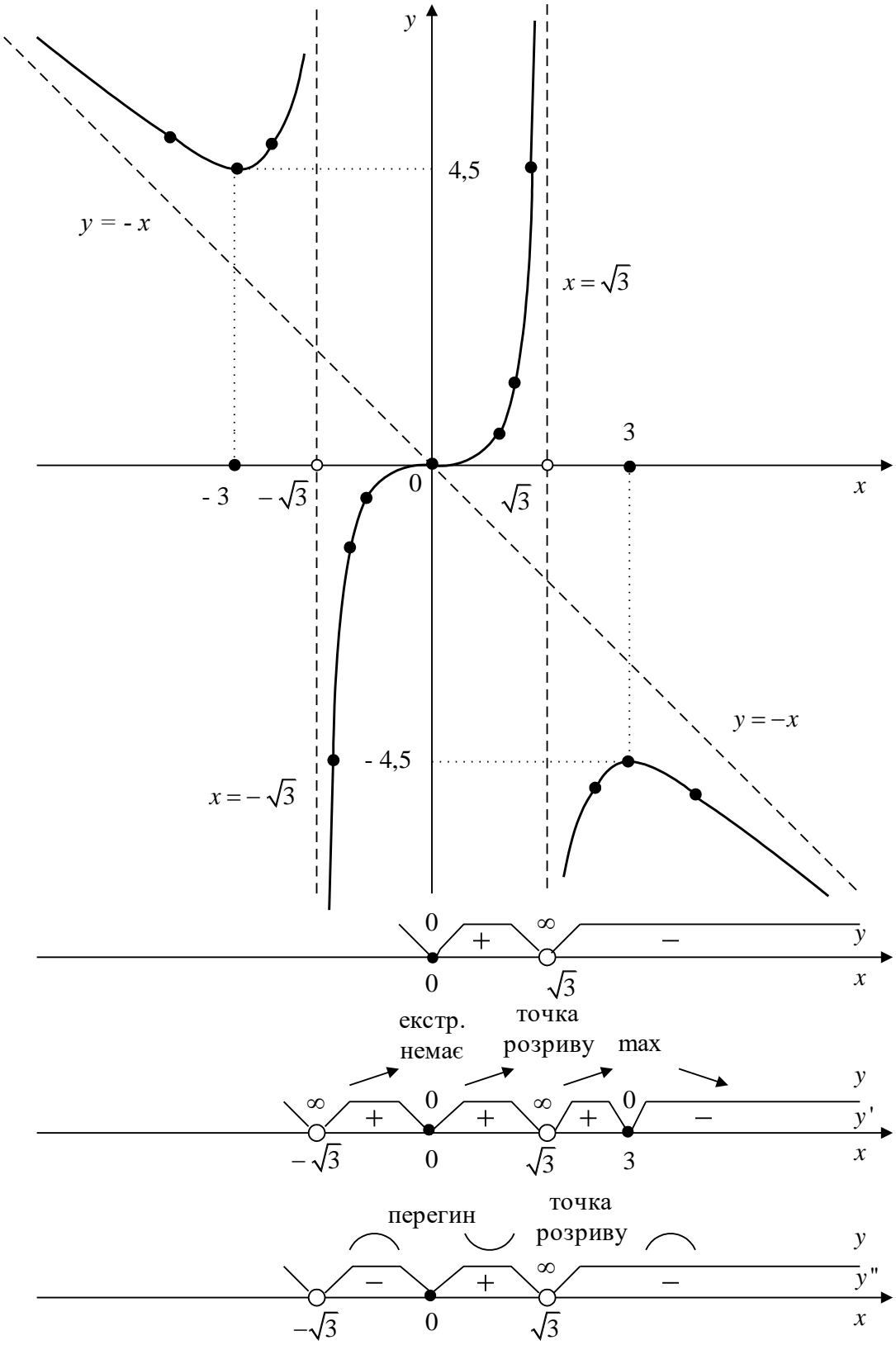

Рисунок 1.8

9 Будуємо графік функції за результатами дослідження (рис. 1.8).

Контрольна робота №2
«Інтегральне числення функції однієї змінної. Функції багатьох змінних. Диференціальні рівняння»

Завдання 2.1 Знайти невизначені інтеграли.

Варіант № 1

1 $\int \frac{\sqrt[3]{\operatorname{arctg}^2 x dx}}{1+x^2} dx$

2 $\int x \cos \frac{x}{3} dx$

3 $\int \frac{2x+3}{x^2-5x+7} dx$

4 $\int \cos^2 x \sin^2 x dx$

5 $\int \frac{dx}{(\sqrt[3]{x}+2)(\sqrt[6]{x}-1)}$

Варіант № 2

1 $\int \frac{dx}{(4x^2+1)\operatorname{arctg} 2x}$

2 $\int x e^{3x} dx$

3 $\int \frac{x^3+2x+5}{(x^2-4)(x+3)} dx$

4 $\int \sin^4 x \cos^3 x dx$

5 $\int \frac{2x-8}{\sqrt{1-x-x^2}} dx$

Варіант № 3

1 $\int \frac{dx}{\sin^2 x \sqrt{4-\operatorname{ctg}^2 x}}$

2 $\int x \ln(x^2+1) dx$

3 $\int \frac{3x^3-10x^2-11x+21}{x^2-5x+4} dx$

4 $\int \cos x \sin 5x dx.$

5 $\int \frac{x dx}{\sqrt{8-2x-x^2}}$

Варіант № 4

1 $\int \frac{\cos \sqrt{x}}{3\sqrt{x}} dx$

2 $\int x^2 \sin 5x dx$

3 $\int \frac{(6x+3) dx}{(x-4)(x^2-2x+1)}$

4 $\int \frac{dx}{3\cos x + \sin x + 1}$

5 $\int \frac{\sqrt{16-x^2}}{x^2} dx$

Варіант № 5

1 $\int \sqrt[6]{1-2x^3} \cdot x^2 dx$

2 $\int (2x-1) e^{2x} dx$

3 $\int \frac{(1-x) dx}{x^3+4x^2+4x}$

4 $\int \frac{\cos x dx}{\sin^2 x - 6\sin x + 5}$

5 $\int \frac{1+\sqrt[3]{x^2}+\sqrt[6]{x}}{3(1+\sqrt[3]{x})} dx$

Варіант № 6

1 $\int \frac{\cos x dx}{\sin^4 x}$

2 $\int x \arccos 3x dx$

3 $\int \frac{3x^2+13x+11}{(x+1)^2(x+2)} dx$

4 $\int \cos 2x \cos^2 x dx$

5 $\int \frac{(\sqrt[3]{x}+1) dx}{\sqrt[3]{x^2}-\sqrt{x}}$

Варіант № 7

1 $\int \frac{dx}{\sqrt{5-4x}}$

2 $\int x^2 \sin\frac{x}{3}dx$

3 $\int \frac{dx}{(x^2-x-2)(x-1)}$

4 $\int \cos 2x \cos\frac{x}{3}dx$

5 $\int \frac{dx}{\sqrt{x}+\sqrt[4]{x}}$

Варіант № 8

1 $\int \frac{\cos x dx}{\sin^7 x}$

2 $\int x\ln(x-5)dx$

3 $\int \frac{x^3-3x}{x^2-6x+8}dx$

4 $\int \sin^4 x \cos^5 x dx$

5 $\int \frac{xdx}{\sqrt{x^2+4x+1}}$

Варіант № 9

1 $\int e^x \cos e^x dx$

2 $\int x \arcsin 2x dx$

3 $\int \frac{(x+1)dx}{x^3+x^2-2x}$

4 $\int \frac{dx}{3\cos x-2\sin x}$

5 $\int \frac{(x+2)dx}{\sqrt{1-4x-x^2}}$

Варіант № 10

1 $\int \frac{dx}{(1+x^2)\sqrt[5]{\operatorname{arctg}^3 x}}$

2 $\int x^2 \operatorname{arctg} x dx$

3 $\int \frac{x^2+5x+1}{x^2+4}dx$

4 $\int x\sin^2 7x dx$

5 $\int \frac{2x-4}{\sqrt{x^2-7x+13}}dx$

Варіант № 11

1 $\int \frac{\sqrt[5]{\ln^3 x}}{x}dx$

2 $\int \frac{x\cos x dx}{\sin^3 x}$

3 $\int \frac{x^6+1}{x^3-5x^2+4x}dx$

4 $\int \frac{dx}{\cos^2 x+2\sin x\cos x+\sin^2 x}$

5 $\int \frac{dx}{(\sqrt{x}+\sqrt[3]{x})\sqrt{x}}$

Варіант № 12

1 $\int e^{\sin^2 x}\sin 2x dx$

2 $\int (x^2-1)10^{-2x}dx$

3 $\int \frac{4xdx}{2x^2-3x+1}$

4 $\int \frac{dx}{2+3\cos^2 x}$

5 $\int \frac{x^2-3}{\sqrt{x^2+9}}dx$

Варіант № 13

1 $\int \frac{1+\sqrt{\operatorname{ctg} x}}{\sin^2 x}dx$

2 $\int \ln(x^2+9)dx$

3 $\int \frac{(x+2)dx}{x^3+2x^2-3x}$

4 $\int \frac{dx}{\cos x \sin^5 x}$

5 $\int \frac{3xdx}{\sqrt{x^2-3x+4}}$

Варіант № 14

1 $\int \frac{dx}{\arcsin^2 x\sqrt{1-x^2}}$

2 $\int \frac{xdx}{\cos^2 3x}$

3 $\int \frac{x^4+3}{x(x^2+4x-5)}dx$

4 $\int \sin\frac{x}{2}\cos\frac{x}{4}dx$

5 $\int \frac{(\sqrt[4]{x}-2)}{(\sqrt{x}+4)\sqrt[4]{x^3}}dx$

Варіант № 15

1 $\int \frac{dx}{(\operatorname{tg} x+1)\cos^2 x}$

2 $\int x^3 \arcsin\frac{1}{x}dx$

3 $\int \frac{x^3-3x^2+x}{(x-3)(x^2-1)}dx$

4 $\int \sin^2\frac{x}{2}\cos\frac{3x}{2}dx$

5 $\int \frac{dx}{1+\sqrt{1-2x}}$

Варіант № 16

1 $\int \frac{8^{3x}dx}{3+8^{6x}}$

2 $\int x^2 \operatorname{arctg} 3x dx$

3 $\int \frac{x^2+4x+1}{2x+2}dx$

4 $\int \cos\frac{x}{2}\sin\frac{9x}{2}dx$

5 $\int \frac{xdx}{\sqrt{x^2-3x+4}}$

Варіант № 17

1 $\int \frac{dx}{x\sqrt{2-3\ln x}}$

2 $\int \left(x^2-3x\right)\sin 5x dx$

3 $\int \frac{x^3+x-1}{\left(x^2+2\right)\left(x-1\right)}dx$

4 $\int \sin^2\frac{x}{3}\cos\frac{5x}{2}dx$

5 $\int \frac{x^2dx}{\sqrt{\left(x^2-1\right)^3}}$

Варіант № 18

1 $\int \sin^3 x\sqrt{\cos x}dx$

2 $\int \left(x^2-1\right)\ln x dx$

3 $\int \frac{x^5+1}{16-x^4}dx$

4 $\int \frac{dx}{3+\operatorname{tg} x}$

5 $\int \frac{dx}{\sqrt{2x+1}+\sqrt[3]{2x+1}}$

Варіант № 19

1 $\int \frac{e^x dx}{e^{2x}-6e^x+13}$

2 $\int xe^{2x+3}dx$

3 $\int \frac{5x-14}{x^3-x^2-4x+4}dx$

4 $\int \frac{\sin x dx}{6-5\cos x+\cos^2 x}$

5 $\int \frac{3xdx}{\sqrt{17-2x-x^2}}$

Варіант № 20

1 $\int \frac{xdx}{(x^2+1)^3}$

2 $\int x\operatorname{arctg}\left(2x+3\right)dx$

3 $\int \frac{x^3+2}{x(x^2+2x-3)}dx$

4 $\int \frac{dx}{2+\cos x-2\sin x}$

5 $\int \frac{(2x-4)dx}{\sqrt{x^2-7x+3}}$

Варіант № 21

1 $\int \sin^7 7x\cos 7x dx$

2 $\int \left(2x-1\right)\cos\frac{x}{3}dx$

3 $\int \frac{2x^4-x^3+5}{x^3-9x}dx$

4 $\int \frac{\cos 2x dx}{\sin^2 x\cos^2 x}$

5 $\int \frac{\sqrt{4-x}}{(\sqrt{4-x}+3)^3}dx$

Варіант № 22

1 $\int \frac{x^2dx}{\sqrt[3]{4x^3-6}}$

2 $\int x\cdot 5^{2x}dx$

3 $\int \frac{x^2+2x+3}{x^3-9x^2+20x}dx$

4 $\int \frac{dx}{\cos^2 x-5\sin^2 x+2}$

5 $\int \frac{5x-3}{\sqrt{3+4x-x^2}}dx$

Варіант № 23

1 $\int \left(e^{2x}+5\right)^3 e^{2x}dx$

2 $\int \ln\left(2x+1\right)dx$

3 $\int \frac{x^5-2x}{x^3-1}dx$

4 $\int \sin\frac{x}{12}\cos\frac{x}{3}dx$

5 $\int \frac{xdx}{\sqrt{7+4x-2x^2}}$

Варіант № 24

1 $\int \frac{\ln x}{x\sqrt{1+\ln x}}dx$

2 $\int \operatorname{arctg}\frac{x-1}{x}dx$

3 $\int \frac{x^2+1}{(x^2-1)(x^2-4)}dx$

4 $\int \frac{\sin^6 x}{\cos^8 x}dx$

5 $\int \frac{(1+\sqrt[6]{x})^3}{\sqrt[3]{x}-4}dx$

Варіант № 25

1 $\int \frac{x^2 dx}{\sqrt{4-11x^6}}$

2 $\int \frac{\ln \operatorname{ctg} x}{\cos^2 x} dx$

3 $\int \frac{x^4+1}{x^3-x^2+x-1} dx$

4 $\int \frac{2\operatorname{tg} x+3}{\sin^2 x+2\cos^2 x} dx$

5 $\int \frac{7x-1}{\sqrt{9+4x-x^2}} dx$

Варіант № 26

1 $\int x^2 e^{5-3x^3} dx$

2 $\int x \sin 3x \cos 3x dx$

3 $\int \frac{x^3+x^2-5}{x^3-8} dx$

4 $\int \frac{1+\operatorname{tg}^2 x}{(1+\operatorname{tg} x)^2} dx$

5 $\int \frac{dx}{\sqrt{x}\left(1+\sqrt[4]{x}\right)^2}$

Варіант № 27

1 $\int \frac{\cos x dx}{\sqrt{6-\sin^2 x}}$

2 $\int x \ln\left(1+x^3\right) dx$

3 $\int \frac{x^2+24}{x(x^2-7x+12)} dx$

4 $\int \frac{dx}{3+4\sin^2 x}$

5 $\int \frac{dx}{x(1+\sqrt[3]{x})^2}$

Варіант № 28

1 $\int \frac{e^{2x} dx}{\sqrt{5-3e^{4x}}}$

2 $\int (x+1) \operatorname{arctg} x dx$

3 $\int \frac{2x^4-x^2+1}{x^3-x} dx$

4 $\int \frac{dx}{1+5\sin^2 x}$

5 $\int \frac{x^3 dx}{1+\sqrt[3]{x^4+1}}$

Варіант № 29

1 $\int \frac{dx}{\sin^2 x(2-3\operatorname{ctg} x)}$

2 $\int x^2 \sin \frac{x}{2} dx$

3 $\int \frac{x^3-1}{4x^3-x} dx$

4 $\int \sin^3 2x \cos^2 2x dx$

5 $\int \frac{x dx}{\sqrt{x^2+10x+29}}$

Варіант № 30

1 $\int \frac{\cos^2 x \sin x}{1+\cos^2 x} dx$

2 $\int \frac{\ln(2x+1)}{x^2} dx$

3 $\int \frac{x^3 dx}{x^3-4x^2+3x}$

4 $\int \frac{dx}{5\cos x-3\sin x+2}$

5 $\int \frac{1+\sqrt[6]{x}}{x(2+\sqrt[3]{x})} dx$

Завдання 2.2 Розв’язати задачі.

Варіант 1

1. Знайти площу фігури, обмеженої кривою $\begin{cases} x = a\sin 2t, \\ y = a\sin t. \end{cases}$

2. Знайти об’єм тіла, утвореного обертанням навколо осі *Oy* фігури, обмеженої лініями $y = x^3, y = 0, x = 2.$

Варіант 2

1. Знайти площу фігури, обмеженої лінією

$$\begin{cases} x = 3t^2, \\ y = 3t - t^3 \end{cases} \quad ; \quad -\sqrt{3} \le t \le \sqrt{3}.$$

2. Знайти довжину дуги кривої $r = \sqrt{2} \cdot e^{\varphi}, 0 \le \varphi \le \frac{\pi}{3}$.

Варіант 3

1. Знайти площу фігури, обмеженої лініями $y = x^2 - 2x + 3$ і $y = 3x - 1$.

2. Знайти площу поверхні, утвореної обертанням навколо осі *Ox* кривої

$$\begin{cases} x = t^2, \\ y = \dfrac{t}{3}(t^2 - 3) \end{cases}; \ 0 \le t \le \sqrt{3}.$$

Варіант 4

1. Знайти площу фігури, обмеженої кривою $r = 2\sqrt{\sin 2\varphi}.$

2. Знайти об'єм тіла, утвореного обертанням навколо осі *Ox* фігури, обмеженої лініями $y = 2x - x^2$ і $y = 2 - x.$

Варіант 5

1. Знайти площу фігури, обмеженої кривою $r = 2 + \sin\varphi.$

2. Знайти площу поверхні, утвореної обертанням навколо осі *Ox* параболи $y^2 = 2x$ від її вершини до точки з абсцисою $x = \dfrac{3}{2}$.

Варіант 6

1. Знайти площу фігури, обмеженої лініями $y = (x+2)^2, y = 4 - x$ і $y = 0.$

2. Знайти довжину дуги кривої $\begin{cases} x = a(t^2 + 1), \\ y = \dfrac{a}{3}(t^3 - 3t), \end{cases} \quad 0 \le t \le \sqrt{3}.$

Варіант 7

1. Знайти площу фігури, обмеженої лініями $y = 5 - x^2, \ \ y = x - 1.$

2. Знайти площу поверхні, утвореної обертанням навколо полярної осі кривої $r^2 = a^2 \cos 2\varphi.$

Варіант 8

1. Знайти площу фігури, обмеженої лініями $y = e^{-2x}, y = 0, x = -\dfrac{1}{2}, x = 1.$

2. Знайти об'єм тіла, утвореного обертанням навколо осі *Ox* фігури, обмеженої лініями $y = 4x - x^2$ і $y = x.$

Варіант 9

1. Знайти площу фігури, обмеженої кривою $r = \cos 3\varphi.$

2. Знайти об'єм тіла, утвореного обертанням навколо осі *Ox* фігури, обмеженої лініями $y^2 = x + 4$ і $x = 0.$

Варіант 10

1. Знайти площу фігури, обмеженої лініями $y = x^2, \ \ xy = 8, \ \ x = 6$.

2. Знайти довжину дуги кривої $\begin{cases} x = a(3\cos t - \cos 3t), \\ y = a(3\sin t - \sin 3t), \end{cases} \quad 0 \le t \le \dfrac{\pi}{2}$.

Варіант 11

1. Знайти площу фігури, обмеженої лініями $\begin{cases} x = \dfrac{t^3}{3}, \\ y = 4 - \dfrac{t^2}{2}, \end{cases}$ і $y = 0.$

2. Знайти довжину дуги лінії $y = \frac{1}{3}(3 - x)\sqrt{x}$ між точками перетину її з віссю абсцис.

Варіант 12

1. Знайти площу фігури, обмеженої кривою $r = a\sqrt{\cos 2\varphi}.$

2. Знайти об'єм тіла, утвореного обертанням навколо осі *Ox* фігури, обмеженої лініями $y = tgx,\ \ y = ctgx,\ \ x = \frac{\pi}{6}.$

Варіант 13

1. Знайти площу фігури, обмеженої лініями $y = 6 - x$ і $y = \frac{5}{x}.$

2. Знайти об'єм тіла, утвореного обертанням навколо осі *Ox* фігури, обмеженої кривою $\begin{cases} x = 2\cos t, \\ y = 3\sin t. \end{cases}$

Варіант 14

1. Знайти площу фігури, обмеженої лініями $y = x^2 - 2x$ і $y - 3 = 0$.

2. Знайти довжину дуги кривої $\begin{cases} x = e^t \cos t, \\ y = e^t \sin t, \end{cases}$ $0 \le t \le 1.$

Варіант 15

1. Знайти площу фігури, обмеженої лінією $r = 4\cos 2\varphi$.

2. Знайти об'єм тіла, утвореного обертанням навколо осі *Ox* фігури, обмеженої лініями $y = e^x,\ \ y = 0,\ \ x = 0, x = 1.$

Варіант 16

1. Знайти площу фігури, обмеженої кривою $r = 2 + \cos 2\varphi.$

2. Знайти площу поверхні, утвореної обертанням навколо осі *Ox* дуги кривої $y = \frac{x^3}{3},\ -2 \le x \le 2$.

Варіант 17

1. Знайти площу фігури, обмеженої кривою $r = 1 - 2\sin\varphi.$

2. Знайти об'єм тіла, утвореного обертанням навколо осі *Ox* фігури, обмеженої лінією $\begin{cases} x = t^2 - 1, \\ y = t^3 - t. \end{cases}$

Варіант 18

1. Знайти площу фігури, обмеженої лініями $y^2 = 9x$ і $y = x + 2$.

2. Знайти об'єм тіла, утвореного обертанням навколо осі *Ox* фігури, обмеженої лініями $\begin{cases} x = t^3, \\ y = t^2, \end{cases}$ $x = -1$, $x = 1$.

Варіант 19

1. Знайти площу фігури, обмеженої першим витком спіралі Архімеда $r = a\varphi$ і полярною віссю.

2. Знайти довжину дуги кривої $y = \dfrac{e^x + e^{-x}}{2} + 3$, $0 \le x \le 2$.

Варіант 20

1. Знайти площу фігури, обмеженої лініями $r = 2 - \cos\varphi$ і $r = \cos\varphi$.

2. Знайти об'єм тіла, утвореного обертанням навколо осі *Ox* фігури, обмеженої лініями $y^2 = x$, $y = \dfrac{x}{2}$.

Варіант 21

1. Знайти площу фігури, обмеженої лініями $y = x^2$, $x + y = 6$, $y = 0$.

2. Знайти довжину дуги кривої $r = a\sin^3\dfrac{\varphi}{3}$, $0 \le \varphi \le 3\pi$.

Варіант 22

1. Знайти площу фігури, обмеженої кривою $r = 2(2 + \cos\varphi)$.

2. Знайти об'єм тіла, утвореного обертанням навколо осі *Ox* фігури, обмеженої лініями $y^2 = \dfrac{3}{2}x$, $x^2 + y^2 = 1$.

Варіант 23

1. Знайти площу фігури, обмеженої кривою $r = 2\sin 2\varphi$.

2. Знайти довжину дуги кривої $y = \ln\dfrac{1 + e^{-x}}{1 - e^{-x}}$, $1 \le x \le 2$.

Варіант 24

1. Знайти площу фігури, обмеженої кривою $r = 3\sin 3\varphi$.

2. Знайти об'єм тіла, утвореного обертанням навколо осі *Oy* фігури, обмеженої лініями $y^3 = 4x^2$ і $y = 2$.

Варіант 25

1. Знайти площу фігури, обмеженої лініями $\begin{cases} x = t^2, \\ y = \dfrac{t^3}{3} \end{cases}$ і $x = 4$.

2. Знайти довжину дуги кривої $r = 2e^{\frac{4\varphi}{3}}$, $-\dfrac{\pi}{2} \le \varphi \le \dfrac{\pi}{2}$.

Варіант 26

1. Знайти площу фігури, обмеженої лініями $y^2 = 2x + 4$ і $x = 0$.

2. Знайти об'єм тіла, утвореного обертанням навколо осі *Ox* астроїди

$$\begin{cases} x = a\cos^3 t, \\ y = a\sin^3 t. \end{cases}$$

Варіант 27

1. Знайти площу фігури, обмеженої кардіоїдою $r = a(1 - \cos\varphi)$.

2. Знайти довжину дуги кривої $\begin{cases} x = e^t(\cos t + \sin t), \\ y = e^t(\cos t - \sin t), \end{cases}$ $0 \le t \le \pi$.

Варіант 28

1. Знайти площу фігури, обмеженої кривою $y = ae^{\varphi}$, $0 \le \varphi \le \pi$.

2. Знайти об'єм тіла, утвореного обертанням навколо осі *Ox* фігури, обмеженої лініями $y = \frac{x^2}{4} - 1$ і $y = 0$.

Варіант 29

1. Знайти площу фігури, обмеженої першою аркою циклоїди $\begin{cases} x = 6(t - \sin t), \\ y = 6(1 - \cos t) \end{cases}$ і віссю абсцис.

2. Знайти довжину дуги кривої $r = e^{a\varphi}$, $0 \le \varphi \le \pi$.

Варіант 30

1. Знайти площу фігури, обмеженої кривою $\begin{cases} x = 12\cos t + 5\sin t, \\ y = 5\cos t - 12\sin t, \end{cases}$ $0 \le t \le 2\pi$.

2. Знайти об'єм тіла, утвореного обертанням навколо осі *Oy* фігури, обмеженої лініями $y^2 = 9x$ і $y = -x$.

Завдання 2.3

1. Знайти і зобразити геометрично область визначення функції.
2. Знайти повний диференціал першого порядку даної функції.

Варіант 1

1. $z = \dfrac{1}{(x-1)(y-2)}$.

2. $z = arctg\dfrac{x+y}{1-xy}$.

Варіант 2

1. $z = \ln(4 + 4x - y^2)$.

2. $z = \sqrt{x^2 - 3y^3}$.

Варіант 3

1. $z=\dfrac{1}{x-2}-\ln(xy)$.

2. $z=\dfrac{1}{3}\sin^3(3x-2y)$.

Варіант 4

1. $z=\dfrac{3xy^2}{y^2-2x+4}$.

2. $z=\sin 3x-\cos^3 y$.

Варіант 5

1. $z=\ln x+\sqrt{y}$.

2. $z=e^x(\cos y+x\sin y)$.

Варіант 6

1. $z=\ln(2y+x)$.

2. $z=\ln(1+x\cos\sqrt{3}y)$.

Варіант 7

1. $z=\arcsin\dfrac{x}{y}$.

2. $z=\sqrt[3]{2y^2-x^3}$.

Варіант 8

1. $z=\sqrt{(x^2+y^2-4)(25-x^2-y^2)}$.

2. $u=r^2\cos 2\varphi$.

Варіант 9

1. $z=\sqrt{1-x^2+\sqrt{1-y^2}}$.

2. $z=tg^8(2x-3y^2)$.

Варіант 10

1. $z=\arccos\dfrac{x^2+y^2}{9}$.

2. $z=\sqrt{\sin(xy^2)}$.

Варіант 11

1. $z=\ln(x^2+y)$.

2. $p=\arcsin\dfrac{\varphi}{t}$.

Варіант 12

1. $z=\dfrac{\pi}{3}y^2\sqrt{x^2-y^2}$.

2. $z=arctg(\sqrt{x+2y})$.

Варіант 13

1. $z=\sqrt{3x}-\dfrac{5}{\sqrt{y}}$.

2. $z=\ln(e^{x^3}-\sin^3 y)$.

Варіант 14

1. $z=\ln(\dfrac{x^2}{9}-\dfrac{y^2}{4}-1)$.

2. $z=tg(xy-\ln x)$.

Варіант 15

1. $z=y+\arcsin(x+2)$.

2. $z=\ln tg\dfrac{y}{x}$.

Варіант 16

1. $z=\sqrt{x^2+y^2-4}+\ln(9-x^2-y^2)$.

2. $v=\ln(x+\sqrt{x^2+t^2})$.

Варіант 17

1. $z=\sqrt{x-2y}$.

2. $z=\dfrac{4x-5y}{xy^2}$.

Варіант 18

1. $z=\dfrac{\ln(x^2y)}{\sqrt{y-x}}$.

2. $z=2\cos^2(y-\dfrac{x}{2})$.

Варіант 19

1. $z=\ln(y-1)+\sqrt{x}$.

2. $z=x^2\cos\frac{y}{x}-3^{xy^2}$.

Варіант 20

1. $z=x^2 arccos\frac{2y}{x}$.

2. $r=tg(2^{\varphi}+t\arcsin\varphi)$.

Варіант 21

1. $z=\frac{3xy^2}{x^2-2y+4}$.

2. $u=\arccos(3t-\sqrt[3]{\varphi})$.

Варіант 22

1. $z=\sqrt{4+8y-x^2}$.

2. $r=ctg\ln(1+\frac{\varphi}{t})$.

Варіант 23

1. $z=\frac{x^3y}{(x+3)(y-1)}$.

2. $z=\sqrt[3]{\cos(x^2y^3)}$.

Варіант 24

1. $z=x+\sqrt{x^2-y^2}$.

2. $z=\sqrt{x-5y^3}$.

Варіант 25

1. $z=\frac{4}{2x+y}$.

2. $r=\cos 5\varphi-\sin^4 t$.

Варіант 26

1. $z=\sqrt{x-1}+\sqrt{y}$.

2. $z=\arcsin\frac{2x+y}{3-xy^2}$.

Варіант 27

1. $z=\frac{1}{\sqrt{4-x^2-y^2}}+\ln(y-x^2)$.

2. $v=\sqrt[7]{2t^3\varphi-\sqrt{\varphi}}$.

Варіант 28

1 $z=\sqrt{xy}+\ln(x^2-y)$.

3 $z=ytg(x+1)$,

$M(-1;1)$. $z=\frac{1}{4}\cos^4(5x-3y^2)$.

Варіант 29

1. $z=\sqrt{4-2x^2-4y^2}$.

2. $z=(5x^3y^2+1)^3$.

Варіант 30

1. $z=\sqrt{\frac{y}{x+1}}$.

2. $r=\varphi(\ln t-\ln\varphi)$.

Завдання 2.4 Знайти загальний або частинний розв'язок (інтеграл) диференціальних рівнянь першого порядку.

Варіант 1

1. $y'\sqrt{1-x^2}=1+y^2$.
2. $(x+2y)dx-xdy=0$, $y(1)=1$.
3. $y'-\frac{2y}{x}=x^2e^x$.

Варіант 2

1. $y'=\frac{2x}{3y^2+1}$.
2. $3xy'=x+4y$, $y(1)=1$.
3. $y'=e^{2x}-ye^x$.

Варіант 3

1. $y' = y \cdot tgx$.
2. $xy^2 y' = x^3 + y^3$, $y(1) = 3$.
3. $xy' - 3y = x + 1$.

Варіант 4

1. $y' \sin x = y \ln y$, $y\left(\frac{\pi}{2}\right) = e$.
2. $xy' - x\cos^2 \frac{y}{x} = y$.
3. $\frac{ds}{dt}\cos t + s \sin t = 1$.

Варіант 5

1. $y^2 y' + x^2 = 1$.
2. $xy' = x \sin \frac{y}{x} + y$.
3. $xy' + (x+1)y = 3x^2 e^{-x}$.

Варіант 6

1. $y' = y^2 \cos 2x$, $y\left(\frac{\pi}{2}\right) = 1$.
2. $xy' = 2y$.
3. $x^2 y' + xy + 1 = 0$.

Варіант 7

1. $y' = \frac{4y}{x^2 - 4}$.
2. $yy' + x = 0$.
3. $xydx + (x+1)dy = 0$.

Варіант 8

1. $y' = \frac{x^2 - 2}{1 - y^3}$.
2. $3xy' = x + 4y$.
3. $xy' - 2y = 2x^4$, $y(2) = 8$.

Варіант 9

1. $y' = e^{x+y}$.
2. $xy' = y \ln \frac{y}{x}$.
3. $y' - y \operatorname{ctg} x = \operatorname{tg}^2 x$.

Варіант 10

1. $y \cdot y' + x = 5$.
2. $xy' - y = \sqrt{x^2 + y^2}$.
3. $xy' + y = \ln x + 1$.

Варіант 11

1. $(x^2 + 1)y' - 4xy = 0$.
2. $2x^3 y' = y(2x^2 - y^2)$.
3. $x(1 + x^2)dy = (y + yx^2 - x^2)dx$,

   $y\big|_{x=1} = -\frac{\pi}{4}$.

Варіант 12

1. $yy' = (1 - 3x^2)y^{-2}$.
2. $y' - \frac{y}{x} = e^{\frac{y}{x}}$.
3. $(x+1)\frac{dy}{dx} - 2y = (x+1)^2$.

Варіант 13

1. $y' \operatorname{tg} x - y = 1$.
2. $(x + y)dx + (x + 2y)dy = 0$.
3. $y' - 2xe^x y^3 - y = 0$, $y\big|_{x=0} = 1$.

Варіант 14

1. $yy' = -\frac{2x}{\cos y}$.
2. $(x - y\cos\frac{y}{x})dx + x\cos\frac{y}{x} \cdot dy = 0$.
3. $(y' - y)x = e^x$, $y\big|_{x=1} = e$.

Варіант 15

1. $x\sqrt{1+y^2}dx + y\sqrt{1+x^2}dy = 0$.
2. $(y+2\sqrt{xy})dx - xdy = 0, \quad y(e) = e$.
3. $(1+x^2)y' - 2xy = (1+x^2)^2$.

Варіант 16

1. $(1+x^2)dy + ydx = 0$.
2. $xdy - ydx = x\sin^2\frac{y}{x}\cdot dx$
3. $y' + 2xy = xe^{-x^2}$.

Варіант 17

1. $y' = \operatorname{tg} x \cdot \operatorname{tg} y$.
2. $(x+y)dx + (x+2y)dy = 0$.
3. $tds - 2sdt = t^2 \ln t \cdot dt$.

Варіант 18

1. $x(y^2-4)dx + ydy = 0$.
2. $y = x(y' + \sqrt[x]{e^y})$.
3. $y' - y\operatorname{tg} x = \sin 2x, \quad y(\pi) = \frac{4}{3}$.

Варіант 19

1. $(x+1)y' = xy$.
2. $xy'\cos\frac{y}{x} = y\cos\frac{y}{x} - x$.
3. $y' + \frac{1-2x}{x^2-x} = 1, \quad y(2) = -2\ln 2$.

Варіант 20

1. $(y+xy)dx + (x-xy)dy = 0$.
2. $y' = \frac{x^2+xy+y^2}{x^2}$.
3. $y'\operatorname{ctg} x - y = 2\cos^2 x \operatorname{ctg} x$.

Варіант 21

1. $ydx + ctg\, xdy = 0$.
2. $3xy' = x + 4y, \quad y(1) = 1$.
3. $(\varphi^2 - 1)r' - \varphi r = \varphi^3 - \varphi$.

Варіант 22

1. $(x+1)^3 dy - (y-2)^2 dx = 0$.
2. $xy' - 3y = \frac{x^2}{y}$.
3. $xy' - \frac{y}{x+1} = x, \quad y\big|_{x=1} = 1$.

Варіант 23

1. $xydx = -(x+1)dy$.
2. $(1+e^{\frac{x}{y}})dx + e^{\frac{x}{y}}\left(1-\frac{x}{y}\right)dy = 0, \quad y\big|_{x=0} = 2$.
3. $xy' - 2y = x + 1$.

Варіант 24

1. $y' - y\sin 2x = 0$.
2. $xy' = y(1 + \ln y - \ln x)$.
3. $y'\cos x + y\sin x = 1, y(0) = 1$.

Варіант 25

1. $yy' = \frac{2+x}{y}$.
2. $y' = \frac{x+2y}{x}$.
3. $y' + (1+\frac{1}{x^2})y = e^{\frac{1}{x}}$.

Варіант 26

1. $S\operatorname{tg} t \cdot dt + dS = 0$.
2. $\frac{dx}{dy} = \frac{y}{x} - \frac{x}{y}, \quad y(-1) = 2$.
3. $y' - \frac{y}{x+2} = x^2 + 4x + 5$.

Варіант 27

1. $(1+y^2)xdx+(1+x^2)dy=0$.
2. $xy'\sin\frac{y}{x}=y\sin\frac{y}{x}-x$.
3. $y'+\frac{3y}{x}=7x^3+2x^2$.

Варіант 28

1. $y'=y^2\cos 2x, \quad y(\frac{\pi}{2})=1$,
2. $xy'\sin\frac{y}{x}=y\sin\frac{y}{x}-x$.
3. $y'+\frac{y}{x+1}=3x-1$.

Варіант 29

1. $(y+xy)dx+(x-xy)dy=0$.
2. $(x+2y)dx-xdy=0$.
3. $tdx+(x-t\sin t)dt=0$.

Варіант 30

1. $(x+1)y'+xy=0$.
2. $tx'+t\cos\frac{x}{t}-x+t=0$.
3. $y'\cos x-2y\sin x=2$.

Завдання 2.5 Знайти загальний або частинний розв'язок лінійних однорідних диференціальних рівнянь другого порядку зі сталими коефіцієнтами.

Варіант 1

1. $2y''-9y'+9y=0, y(0)=3, y'(0)=6$.
2. $y''+4y'+5y=0$
3. $y''-6y'+9y=0$

Варіант 2

1. $2y''+5y'+2y=0, y(0)=2, y'(0)=1$
2. $y''-2y'=5y=0.$
3. $4y''+4y'+y=0.$

Варіант 3

1. $3y''+5y''-2y=0, y(0)=2, y'(0)=4.$
2. $y''-4y'+13y=0.$
3. $y''+2y'+y=0$

Варіант 4

1. $4y''+y'-3y=0, y(0)=1{,}5, y'(0)=0{,}25.$
2. $y''+4y=0.$
3. $y''-2y'+y=0.$

Варіант 5

1. $10y''-3y'-y=0, y(0)=3, y'(0)=0{,}1.$
2. $y''+2y'+10y=0.$
3. $\frac{1}{4}y''-y'+y=0.$

Варіант 6

1. $4y''-7y'+3y=0, y(0)=0, y'(0)=-\frac{1}{4}.$
2. $y''+9y=0.$
3. $y''-10y'+25y=0.$

Варіант 7

1. $3y''+2y'-8y=0, y(0)=1, y'(0)=\frac{14}{3}.$
2. $y''-4y'+29y=0.$
3. $0{,}04y''+0{,}4y'+y=0.$

Варіант 8

1. $4y''-17y'=15y=0, y(0)=7, y'(0)=0{,}5.$
2. $y''+16y=0.$
3. $y''+y'+0{,}25y=0.$

Варіант 9

1. $5y''-8y'+3y=0, y(0)=1, y'(0)=\frac{1}{5}.$
2. $y''-8y'+20y=0.$
3. $y''-14y'+49y=0.$

Варіант 10

1. $y''-7y'+12y=0, y(0)=0, y'(0)=5.$
2. $\frac{4}{9}y''-\frac{4}{3}y''+y=0.$
3. $25y''-10y'+y=0.$

Варіант 11

1. $2y'' - 7y' + 6y = 0,\ y(0) = -2,\ y'(0) = 4.$
2. $y'' + 25y = 0.$
3. $4y'' - 12y' + 9y = 0.$

Варіант 12

1. $y'' - y' - 12y = 0,\ y(0) = -1,\ y'(0) = 10.$
2. $y'' - 2y' + 10y = 0.$
3. $y'' + 16y' + 64y = 0.$

Варіант 13

1. $y'' + 14y' + 24y = 0,\ y(0) = 0,\ y'(0) = 20.$
2. $y'' - 4y' + 5y = 0.$
3. $y'' + 8y' + 16y = 0.$

Варіант 14

1. $y'' - 11y' - 60y = 0,\ y(0) = -1,\ y'(0) = 4.$
2. $y'' + y' = 0.$
3. $9y'' + 24y' + 16y = 0.$

Варіант 15

1. $y'' - y' - 20y = 0,\ y(0) = -2,\ y'(0) = 8.$
2. $y'' - 6y' + 10y = 0.$
3. $4y'' - 20y' + 25y = 0.$

Варіант 16

1. $9y'' - 6y' + y = 0,\ y(0) = 3,\ y'(0) = 0.$
2. $y'' + 6y' + 13y = 0.$
3. $y'' - 10y' = 0.$

Варіант 17

1. $y'' + 10y' + 25y = 0,\ y(0) = 1,\ y'(0) = 1.$
2. $y'' - 5y' + 6y = 0.$
3. $y'' - 2y' + 4y = 0.$

Варіант 18

1. $y'' + 7y' + 6y = 0,\ y(0) = 0,\ y'(0) = 6.$
2. $y'' + 8y' + 25y = 0.$
3. $y'' - 2y' + 2y = 0.$

Варіант 19

1. $4y'' - 8y' + 5y = 0,\ y(0) - 2,\ y'(0) = 3.$
2. $y'' + 5y' - 14y = 0.$
3. $16y'' - 40y' + 25y = 0.$

Варіант 20

1. $y'' + 4y' - 12y = 0,\ y(0) = 0,\ y'(0) = 8.$
2. $y'' + 2y' + 10y = 0.$
3. $169y'' + 26y' + y = 0.$

Варіант 21

1. $y'' - 2y' = 0,\ y(0)2,\ y'(0)2.$
2. $y'' - 6y' + 34y = 0.$
3. $y'' - 22y' + 121y = 0.$

Варіант 22

1. $y'' + 3y' + 2y = 0,\ y(0) = 1,\ y'(0) = 1.$
2. $81y'' - 18y' + y = 0.$
3. $y'' - 2y' + 17y = 0.$

Варіант 23

1. $y'' - 3y' - 10y = 0,\ y(0) = 2,\ y'(0) = 1.$
2. $100y'' - 20y' + y = 0.$
3. $y'' - 6y' + 25y = 0.$

Варіант 24

1. $3y'' + 11y' + 6y = 0,\ y(0) = 0,\ y'(0) = 7.$
2. $y'' + 10y' + 61y = 0.$
3. $121y'' - 44y' + 4y = 0.$

Варіант 25

1. $y'' - 4y' + 4y = 0,\ y(0) = 3,\ y'(0) = -1.$
2. $y'' - 8y' + 15y = 0.$
3. $17y'' + 2y' + y = 0.$

Варіант 26

1. $3y'' + 7y' + 3y = 0,\ y(0) = 1,\ y'(0) = 2.$
2. $y'' + 49y = 0.$
3. $4y'' - 28y' + 49y = 0.$

Варіант 27

1. $y'' + 4y' + 8y = 0,\ y(0) = 1,\ y'(0) = 4.$
2. $y'' - 5y' - 14y = 0.$
3. $1{,}44y'' - 2{,}4y' + y = 0.$

Варіант 28

1. $2y'' - 3y' - 35y = 0,\ y(0) = 1,\ y'(0) = 5.$
2. $y'' - 14y' + 58y = 0.$
3. $81y'' - 36y'' + 4y = 0.$

Варіант 29

1. $y'' - 13y' + 22y = 0,\ y(0) = -3,\ y'(0) = 3.$
2. $y'' + 81y = 0.$
3. $y'' - 30y' + 225y = 0.$

Варіант 30

1. $5y'' - 6y' = 0,\ y(0) = 1,\ y'(0) = 2.$
2. $y'' - 2y' + 26y = 0.$
3. $y'' - 5y' + 6{,}25y = 0.$

Завдання 2.6 Знайти загальний або частинний розв'язок лінійних неоднорідних диференціальних рівнянь другого порядку зі сталими коефіцієнтами.

Варіант 1

1. $y'' - 5y' + 4y = x^2 + 1,\ y(0) = \frac{29}{32},\ y'(0) = -\frac{3}{8}.$
2. $y'' + 4y = 8\sin 2x.$

Варіант 2

1. $y'' - 8y' + 20y = 20x^2 + 4x + 14,\ y(0) = 3,\ y''(0) = 11.$
2. $y'' + 3y' + 2y = \sin 2x + \cos 2x.$

Варіант 3

1. $y'' + 4y = 8x,\ y(0) = 0,\ y'(0) = 4.$
2. $y'' - 9y = e^{3x}\cos x.$

Варіант 4

1. $y'' + 4y' + 4y = 5e^{3x},\ y(0) = \frac{1}{5},\ y'(0) = \frac{8}{5}.$
2. $y'' - 3y' + 2y = \sin x.$

Варіант 5

1. $y'' - 2y' - 3y = e^{2x},\ y(0) = -\frac{1}{3},\ y'(0) = 0.$
2. $y'' + 3y' = 9x.$

Варіант 6

1. $y'' + 4y = 4\sin x,\ y(0) = 0,\ y'(0) = 2.$
2. $y'' - 2y' - 3y = e^{4x}.$

Варіант 7

1. $y'' - 2y' = x^2 - x,\ y(0) = 1,\ y'(0) = 2.$
2. $y'' + 2y' + 2y = 4\sin 2x + 2\cos 2x.$

Варіант 8

1. $y'' + y = x^2,\ y(0) = 0,\ y'(0) = 0.$
2. $\frac{d^2x}{dt^2} + k^2x = 2k\sin kt.$

Варіант 9

1. $y'' - 2y' + 10y = 5x + 9,\ y(0) = 4,\ y'(0) = 6{,}5.$
2. $y'' - 2my' + m^2y = \sin mx.$

Варіант 10

1. $y'' + y = 4e^x,\ y(0) = 4,\ y'(0) = -3.$
2. $y'' + 2y' + 2y = 2x^3 - 2.$

Варіант 11

1. $y'' + y = \cos 2x,\ y(0) = -\frac{1}{3},\ y'(0) = 1.$
2. $y'' - 5y' + 4y = 4e^{2x}x^2.$

Варіант 12

1. $y'' - 2y' = 2e^x,\ y(1) = -1,\ y'(1) = 0.$
2. $y'' + y = 4\sin x.$

Варіант 13

1. $y'' - 2y' + 5y = 5x + 3,\ y(0) = 2,\ y'(0) = 6.$
2. $y'' + 2y' - 3y = e^x x^2.$

Варіант 14

1. $y'' + y = 4e^x,\ y(0) = 4,\ y'(0) = -3.$
2. $y'' - 5y' + 6y = 13\sin 3x.$

Варіант 15

1. $y'' - 3y' = x + \cos x,\ y(0) = -\frac{1}{10},\ y'(0) = -\frac{1}{9}.$
2. $y'' + 4y' + 4y = xe^{2x}.$

Варіант 16

1. $y'' - 2y' + y = e^x,\ y(0) = 1,\ y'(0) = -2.$
2. $y'' + 4y' + 8y = 20\sin 2x.$

Варіант 17

1. $y'' - 4y = 8x + 3,\ y(0) = 0,\ y'(0) = 4.$
2. $y'' + 9y = e^x\cos 3x.$

Варіант 18

1. $y'' + 2y' + y = x^2 + 3x,\ y(0) = 1,\ y'(0) = 0.$
2. $y'' - 3y' + 2y = 2\sin x + \cos x.$

Варіант 19

1. $y'' - 8y' + 20y = 20x^2 + 4x + 14,\ y(0) = 3,\ y'(0) = 11.$
2. $y'' + 3y' + 2y = 2\sin x + \cos x.$

Варіант 20

1. $y'' - 6y' + 9y = x^2 - x + 3,\ y(0) = \frac{4}{3},\ y'(0) = \frac{1}{27}.$
2. $y'' + 4y' = 8e^{4x}.$

Варіант 21

1. $y'' - 2y' + 5y = 5x^2 - 4x + 2,\ y(0) = 2,\ y'(0) = 0.$
2. $y'' - 3y' = 6e^{3x}.$

Варіант 22

1. $4y'' + y' - 3y = 3x^2 + x.$
2. $y'' - y = 8e^x,\ y(0) = 2,\ y'(0) = 4.$

Варіант 23

1. $y'' + 4y = \sin x,\ y(0) = y'(0) = 1.$
2. $y'' + 7y' + 12y = 24x^2 + 16x - 15.$

Варіант 24

1. $y'' - 5y' + 6y = (12x - 7)e^{-x},\ y(0) = y'(0) = 0.$
2. $y'' + 2y' + 5y = 4\sin x + 22\cos x.$

Варіант 25

1. $y'' - 2y' = (x^2 + x - 3)e^x,\ y(0) = y'(0) = 0.$
2. $y'' - 8y' + 16y = 32x.$

Варіант 26

1. $y'' - 2y' + y = 4\sin x + 4\cos x,\ y(0) = 1,\ y'(0) = 0.$
2. $y'' + y' = 49 - 2x^2.$

Варіант 27

1. $y'' - 3y' = 6 - 3x^2,\ y(0) = 0,\ y'(0) = 1.$
2. $y'' + y = \sin x - \cos x.$

Варіант 28

1. $y'' - 2y' + y = 16e^x,\ y(0) = 1,\ y'(0) = 2.$
2. $y'' - y' - 6y = 6x^2 - 4x + 3.$

Варіант 29

1. $y'' - 4y' + 13y = 26x + 5,\ y(0) = 1,\ y'(0) = 0.$
2. $y'' + 2y' + y = 3\sin x.$

Варіант 30

1. $y'' - 3y' + 2y = -4e^x,\ y(0) = 1,\ y'(0) = 2.$
2. $y'' + y' = 49 - 24x^3.$

Зразок виконання контрольної роботи №2

Завдання 2.1 Знайти невизначені інтеграли

1 $\int \frac{dx}{(5 + 7tgx)\cos^2 x}.$

2 $\int x^2 \sin 3x dx.$

3 $\int \frac{x^2 - 2x + 3}{(x-1)(x^3 - 4x^2 + 3x)} dx.$

4 $\int \frac{\sqrt{x} dx}{\sqrt[3]{x^2} - \sqrt[4]{x}}.$

5 $\int \cos^4 x \sin^5 x dx.$

Розв'язання.

1 Оскільки похідна виразу $5+7tgx$ дорівнює $\frac{7}{\cos^2 x}$, а множник $\frac{1}{\cos^2 x}$ відрізняється від цієї похідної лише сталим множником *7,* то змінною інтегрування тут можна вважати вираз $5+7tgx,$ і, таким чином, знайти інтеграл:

$$\int \frac{dx}{(5 + 7tgx)\cos^2 x} = \frac{1}{7}\int \frac{1}{5 + 7tgx} \cdot \frac{7}{\cos^2 x} dx = \left| \begin{matrix} u = 5 + 7tgx \\ u_x' = \frac{7}{\cos^2 x} \end{matrix} \right| = = \frac{1}{7}\int \frac{1}{u} \cdot u_x' dx = \frac{1}{7}\ln|5 + 7tgx| + C.$$

2 Покладемо $u=x^2$, $dv=sin3xdx$. Тоді

$$du=2xdx,\quad v = \int \sin 3x dx = \frac{1}{3}\int \sin 3x d(3x) = -\frac{1}{3}\cos 3x.$$

За формулою інтегрування частинами знаходимо

$$\int x^2 \sin 3x dx = -\frac{1}{3}x^2 \cos 3x - \int\left(-\frac{1}{3}\cos 3x\right) \cdot 2x dx = -\frac{1}{3}x^2 \cos 3x + \frac{2}{3}\int x \cos 3x dx.$$

До останнього інтеграла знову застосуємо формулу інтегрування частинами. Для цього покладемо $u=x,\ dv=cos3xdx,$ тоді

$$du = dx, v = \int \cos 3xdx = \frac{1}{3}\int \cos 3xd(3x) = \frac{1}{3}\sin 3x$$

і $\int x\cos 3xdx = \frac{1}{3}x\sin 3x - \int \frac{1}{3}\sin 3xdx = \frac{1}{3}x\sin 3x - \frac{1}{3}\int \sin 3xdx = \frac{1}{3}x\sin 3x + \frac{1}{9}\cos 3x.$

Таким чином, остаточно будемо мати

$$\int x^2 \sin 3xdx = -\frac{1}{3}x^2\cos 3x + \frac{2}{3}\left(\frac{1}{3}x\sin 3x + \frac{1}{9}\cos 3x\right) + C.$$

$$= \frac{1}{27}\left(-9x^2\cos 3x + 6x\sin 3x + 2\cos 3x\right) + C.$$

3 Переконуємося, що підінтегральний дріб – правильний і нескоротний. Враховуючи, що

$$(x-1)(x^3-4x^2+3x)=x(x-1)(x^2-4x+3)=x(x-1)(x-1)(x-3)=x(x-1)^2(x-3)$$

має чотири корені, з яких два $x=0$ і $x=3$ – прості, а $x=1$- двократний, подамо дріб у вигляді суми чотирьох елементарних дробів:

$$\frac{x^2-2x+3}{x(x-1)^2(x-3)} = \frac{A}{x} + \frac{B}{x-3} + \frac{C}{(x-1)^2} + \frac{D}{x-1}.$$

Одержимо тотожність для знаходження коефіцієнтів A, B, C, D:

$$x^2-2x+3=A(x-3)(x-1)^2+Bx(x-1)^2+Cx(x-3)+Dx(x-1)(x-3).$$

Коефіцієнти знаходимо комбінованим способом

$$\begin{array}{r|l} x=0 & 3=-3A, \\ x=3 & 6=12B, \\ x=1 & 2=-2C, \\ x^3 & 0=A+B+D. \end{array}$$

Звідси $A=-1, B=\frac{1}{2}, C=-1, D=\frac{1}{2}$. Отже,

$$\frac{x^2-2x+3}{x(x-3)(x-1)^2} = -\frac{1}{x} + \frac{1}{2}\cdot\frac{1}{x-3} - \frac{1}{(x-1)^2} + \frac{1}{2}\cdot\frac{1}{x-1},$$

а шуканий інтеграл

$$\int \frac{x^2-2x+3}{(x-1)(x^3-4x^2+3x)}dx = \int\left(-\frac{1}{x} + \frac{1}{2}\cdot\frac{1}{x-3} - \frac{1}{(x-1)^2} + \frac{1}{2}\cdot\frac{1}{x-1}\right)dx =$$

$$= -\int\frac{dx}{x} + \frac{1}{2}\int\frac{dx}{x-3} - \int\frac{dx}{(x-1)^2} + \frac{1}{2}\int\frac{dx}{x-1} = -\ln|x| + \frac{1}{2}\ln|x-3| + \frac{1}{x-1} + \frac{1}{2}\ln|x-1| + C.$$

4 Підінтегральна функція є раціональною функцією від дробових степенів x. Отже, маємо інтеграл першого типу від ірраціональної функції. Тут $n_1=2$, $n_2=3$, $n_3=4$, тому $к=12$ (найменше спільне кратне чисел 2, 3 і 4). Покладемо $x=t^{12}$.

Тоді $\int \frac{\sqrt{x}dx}{\sqrt[3]{x^2}-\sqrt[4]{x}} = \left| \begin{array}{c} x = t^{12} \\ dx = 12t^{11}dt \end{array} \right| = \int \frac{t^6}{t^8 - t^3} 12t^{11} dt =$

$$= 12\int \frac{t^{17}dt}{t^3(t^5-1)} = 12\int \frac{t^{14}dt}{t^5-1} =$$

$$= \left| \begin{array}{l|l} -\ t^{14} & t^5-1 \\ \quad t^{14}-t^9 & \overline{t^9+t^4} \\ \hline \quad -\ t^9 & \\ \quad\ t^9-t^4 & \\ \hline \quad\quad t^4 & \end{array} \right| =$$

$$= 12\int \left(t^9 + t^4 + \frac{t^4}{t^5-1} \right) dt = 12\left(\int t^9 dt + \int t^4 dt + \frac{1}{5}\int \frac{5t^4 dt}{t^5-1} \right) =$$

$$= 12\left(\frac{t^{10}}{10} + \frac{t^5}{5} + \frac{1}{5}\ln\left|t^5-1\right| \right) + C = \frac{6}{5}\left(t^{10} + 2t^5 + 2\ln\left|t^5-1\right| \right) + C.$$

Повертаючись до змінної x, остаточно будемо мати

$$\int \frac{\sqrt{x}dx}{\sqrt[3]{x^2}-\sqrt[4]{x}} = \frac{6}{5}\left(\sqrt[6]{x^5} + 2\sqrt[12]{x^5} + 2\ln\left|\sqrt[12]{x^5}-1\right| \right) + C.$$

5 Маємо інтеграл вигляду $\int \sin^m x \cos^n x dx$, де $m=5$, $n=4$.

Враховуючи, що $m=5>0$ і непарне, одержимо

$$\int \cos^4 x \sin^5 x dx = \int \cos^4 x \cdot \sin^4 x \cdot \sin x dx = \int \cos^4 x (1-\cos^2 x)^2 \cdot \sin x dx =$$

$$= \left| \begin{array}{c} t = \cos x \\ dt = -\sin x dx \end{array} \right| = -\int t^4 (1-t^2)^2 dt = -\int t^4 (1-2t^2+t^4) dt =$$

$$= -\int (t^4 - 2t^6 + t^8) dt = -\left(\frac{t^5}{5} - \frac{2t^7}{7} + \frac{t^9}{9} \right) + C = -\left(\frac{\cos^5 x}{5} - \frac{2\cos^7 x}{7} + \frac{\cos^9 x}{9} \right) + C.$$

Завдання 2.2 Розв'язати задачі.

1 Обчислити площу фігури, обмеженої лініями $y = \frac{1}{1+x^2}$ і $y = \frac{x^2}{2}$.

2 Обчислити об'єм тіла, обмеженого поверхнею, яка утворюється обертанням параболи $y^2=4x$ навколо своєї осі (параболоїд обертання) і площиною, перпендикулярною до його осі та віддаленою від вершини параболи на відстань, що дорівнює одиниці.

3 Обчислити довжину петлі лінії $x=t^2$, $y = t - \frac{t^3}{3}$.

Розв'язання.

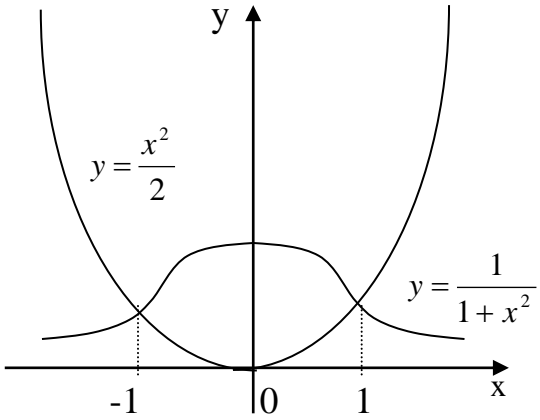

Рисунок 2.1

1 Крива $y=\dfrac{x^2}{2}$ – парабола з вершиною в точці *O(0;0)* і віссю симетрії *Oy*. Вітки параболи направлені вгору (рис. 2.1).

Крива $y=\dfrac{1}{1+x^2}$ – локон Аньєзі. Із рівняння видно, що при будь-якому x функція набуває лише додатних значень, а тому її графік розташований вище осі *Ox*, а вісь *Oy* є її віссю симетрії, бо $y(-x)=y(x)$. Найбільше значення, яке дорівнює одиниці, функція набуває при $x=0$, а при $x\to\pm\infty$ $y\to 0$.

Схематично графік цієї функції зображений на рис. 2.1. Точніше побудувати графік цієї функції можна за допомогою загальної схеми дослідження функції. Фігура, обмежена даними лініями, також зображена на рис. 2.1. Площу заштрихованої фігури обчислимо за формулою:

$$S=\int_a^b\left(y_в(x)-y_н(x)\right)dx.$$

Для визначення меж інтегрування обчислимо абсциси точок перетину ліній, розв'язуючи систему рівнянь $\begin{cases} y=\dfrac{1}{1+x^2}, \\ y=\dfrac{x^2}{2}. \end{cases}$

Звідси $x_1=-1$, $x_2=1$. Отже, $a=-1$, $b=1$.

Враховуючи також, що $y_в=\dfrac{1}{1+x^2}$, а $y_н=\dfrac{x^2}{2}$ будемо мати

$$S=\int_{-1}^{1}\left(\frac{1}{1+x^2}-\frac{x^2}{2}\right)dx,$$

а з урахуванням симетрії фігури відносно осі *Oy* одержуємо

$$S=2\int_0^1\left(\frac{1}{1+x^2}-\frac{x^2}{2}\right)dx=2\left(arctgx-\frac{x^3}{6}\right)\Bigg|_0^1=2\left(\frac{\pi}{4}-\frac{1}{6}\right)=\frac{\pi}{2}-\frac{1}{3}.$$

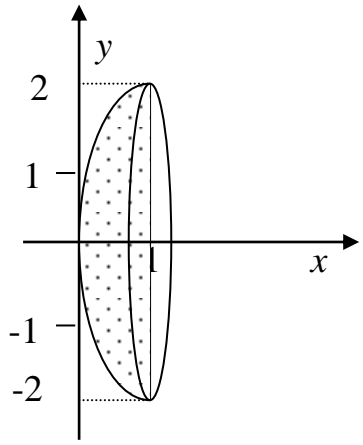

Рисунок 2.2

2 Побудуємо тіло (рис.2.2).

Враховуючи, що $y_в = 2\sqrt{x}$, $y_н=0$, $a=0$ і $b=1$, за формулою

$$V_x = \pi\int_a^b \left(y_в{}^2(x) - y_н{}^2(x)\right)dx$$

будемо мати $V_x = \pi\int_0^1 4xdx = 2\pi x^2\Big|_0^1 = 2\pi.$

3 Оскільки межі інтегрування не задані, то слід побудувати лінію, для чого доцільно виключити параметр t із параметричних рівнянь: $y^2 = x\left(1-\frac{x}{3}\right)^2$.

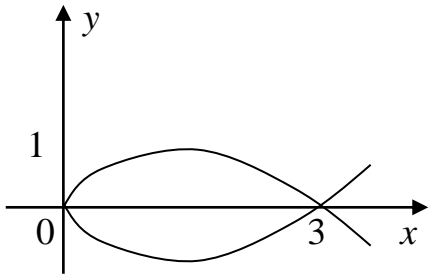

Рисунок 2.3

На довжині петлі (рис.2.3) параметр t змінюється від $-\sqrt{3}$ до $\sqrt{3}$.

Із урахуванням симетрії лінії відносно осі Ox, обчислюємо її довжину за формулою: $L = \int_{t_1}^{t_2}\sqrt{\left(x_t'\right)^2 + \left(y_t'\right)^2}\,dt.$

$$L = 2\int_0^{\sqrt{3}}\sqrt{(2t)^2 + \left(1-t^2\right)^2}\,dt = 2\int_0^{\sqrt{3}}\sqrt{4t^2+1-2t^2+t^4}\,dt = 2\int_0^{\sqrt{3}}\sqrt{1+2t^2+t^4}\,dt =$$

$$= 2\int_0^{\sqrt{3}}\sqrt{\left(1+t^2\right)^2}\,dt = 2\int_0^{\sqrt{3}}\left(1+t^2\right)dt = 2\left(t+\frac{t^3}{3}\right)\Bigg|_0^{\sqrt{3}} = 2\left(\sqrt{3}+\sqrt{3}\right) = 4\sqrt{3}.$$

Завдання 2.3

1 Знайти повний диференціал функції $S = x^2 \ln t$

2 Знайти і зобразити геометрично область існування функції $z = \ln\left(y^2 - 4x + 8\right)$.

Розв'язання.

1 Логарифм визначений для додатних значень його аргументу, тому $y^2 - 4x + 8 > 0$, звідки $y^2 > 4(x-2)$. Ніяких інших обмежень на змінні x і y не дано.

Щоб зобразити геометрично область визначення даної функції, побудуємо спочатку її межу, тобто графік функції $y^2 = 4(x-2)$.

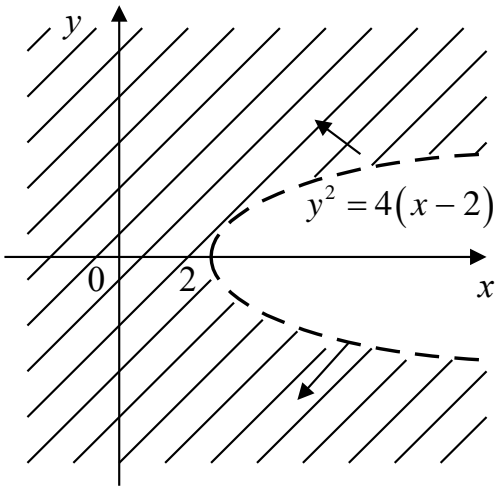

Рисунок 2.4

Це рівняння визначає параболу з вершиною в точці $O(2;0)$ і віссю симетрії O*x* (рис. 2.4).

Парабола поділила всю площину на дві частини – внутрішню і зовнішню по відношенню до параболи.

Для точок однієї з цих частин виконується нерівність $y^2 > 4(x-2)$, а для другої - $y^2 < 4(x-2)$. На самій параболі $y^2 = 4(x-2)$. Щоб встановити, яка з цих двох частин є областю визначення даної функції, тобто задовольняє умові $y^2 > 4(x-2)$, досить перевірити цю умову для якої-небудь однієї точки , яка не лежить на параболі. Наприклад, початок координат $O(0;0)$ знаходиться зовні від параболи і задовольняє потрібній умові $0 > 4(0-2)$.

Отже, областю існування даної функції є множина точок площини *x*O*y*, які знаходяться зовні від параболи. Сама парабола в область існування функції не входить, бо для точок параболи $y^2 - 4x + 8 = 0$, а логарифм нуля не визначений.

2 Задана функція S залежить від двох змінних x і t, тому

$$dS = \frac{\partial S}{\partial x}dx + \frac{\partial S}{\partial t}dt .$$

Враховуючи, що $\frac{\partial S}{\partial x} = \left(x^2 \ln t\right)'_x = 2x\ln t$; $\frac{\partial S}{\partial t} = \left(x^2 \ln t\right)'_t = x^2 \cdot \frac{1}{t}$, шуканий диференціал $dS = 2x\ln t dx + \frac{x^2}{t}dt$.

Завдання 2.4 Знайти загальний або частинний розв'язок (інтеграл) диференціальних рівнянь першого порядку.

1 $yy' = \dfrac{1-2x}{y}$.

2 $y' = \dfrac{x}{y} + \dfrac{y}{x}$.

3 $y' - ytgx = \sec x$, $y(0) = 0$.

Розв'язання.

1 Розв`яжемо рівняння відносно y': $y' = \dfrac{1-2x}{y^2}$. Отримаємо рівняння типу $y' = f_1(x)f_2(y)$, оскільки $\dfrac{1-2x}{y^2} = (1-2x)\dfrac{1}{y^2}$. Замінимо y' на $\dfrac{dy}{dx}$, тоді $\dfrac{dy}{dx} = \dfrac{1-2x}{y^2}$.

Помноживши обидві частини на y^2dx, одержимо рівняння з відокремленими змінними

$$y^2dy = (1-2x)dx,$$

інтегруючи яке, знаходимо $\dfrac{y^3}{3} = x - x^2 + C$ (загальний інтеграл)

або, розв`язавши відносно y, $y = \sqrt[3]{C + 3x - 3x^2}$ (загальний розв'язок).

2 Це рівняння типу $y' = \varphi\left(\dfrac{y}{x}\right)$, тобто однорідне відносно змінних x і y диференціальне рівняння першого порядку.

Зробимо заміну $\dfrac{y}{x} = u(x)$, звідки $y = ux$, а $y' = u'x + u.$. Підставляючи ці вирази в дане рівняння, отримаємо

$$u'x + u = \frac{1}{u} + u \qquad \text{або} \qquad x\frac{du}{dx} = \frac{1}{u},$$

а після відокремлювання змінних $udu = \dfrac{dx}{x}$.

Інтегруючи цю рівність, знаходимо $\dfrac{u^2}{2} = \ln|x| + \dfrac{1}{2}\ln|C|$ або $u^2 = \ln\left|Cx^2\right|$. Повертаючись до y, отримаємо загальний інтеграл вихідного рівняння $\dfrac{y^2}{x^2} = \ln\left|Cx^2\right|$, а, розв`язавши відносно $y$, – загальний розв`язок рівняння $y = \pm\sqrt{\ln\left|Cx^2\right|}$.

3 Задане рівняння є лінійне неоднорідне диференціальне рівняння першого порядку. Знайдемо спочатку його загальний розв`язок. Для цього покладемо $y = uv$, $y' = u'v + v'u$ і підставимо знайдені вирази в рівняння

$$u'v + v'u - uvtgx = \sec x$$

або

$$u'v + u(v' - vtgx) = \sec x.$$

Тоді

1. $v' - vtgx = 0;$

$\frac{dv}{dx} = vtgx;$

$\frac{dv}{v} = tgxdx;$

$\ln|v| = -\ln|\cos x|;$

$v = (\cos x)^{-1} = \frac{1}{\cos x}.$

2. $u'v = \sec x;$

$u'\frac{1}{\cos x} = \frac{1}{\cos x};$

$u' = 1;$

$u = x + C.$

$y = uv = (x + C)\frac{1}{\cos x}$ – загальний розв`язок.

При x=0 і y=0 знаходимо значення довільної сталої C

$$0 = (0 + C)\frac{1}{\cos 0} \Rightarrow C = 0.$$

Отже, шуканий частинний розв`язок рівняння буде мати наступний вигляд: $y = \frac{x}{\cos x}.$

Завдання 2.5 Знайти загальний або частинний розв'язок лінійних однорідних диференціальних рівнянь другого порядку зі сталими коефіцієнтами.

1 $y'' - 4y' + 3y = 0; y(0) = 6; y'(0) = 10.$ 2 $y'' - 2y' + y = 0.$

3 $y'' + 6y' + 13y = 0.$

Розв'язання. 1 Спочатку знайдемо загальний розв`язок рівняння. Для цього складемо характеристичне рівняння $к^2$–4$к$+3 = 0. Його корені $к_1$ = 1 і $к_2$ = 3 дійсні й різні, тому загальний розв`язок має вигляд $y = C_1e^x + C_2e^{3x}$. Диференціюючи y, отримаємо $y' = C_1e^x + 3C_2e^{3x}$. Використовуючи початкові умови, знаходимо значення C_1 і C_2 із системи рівнянь: $\begin{cases} 6 = C_1 + C_2, \\ 10 = C_1 + 3C_2. \end{cases}$

Розв`язуючи систему, одержимо $C_1 = 4$, $C_2 = 2$. Підставляючи ці значення в загальний розв`язок, знаходимо шуканий частинний розв`язок $y = 4e^x + 2e^{3x}$.

2 Складемо характеристичне рівняння $к^2$ –2$к$ +1=0.

Оскільки $к^2$ –2$к$ +1=($к$-1)^2=0, $к_1$=$к_2$ =1. Корені характеристичного рівняння дійсні й рівні, тому загальний розв`язок запишемо у вигляді $y = (C_1 + C_2x)e^x$.

3 Складемо характеристичне рівняння $к^2$+6$к$+13=0. Його корені знайдемо за формулою $k_{1,2} = -\frac{p}{2} \pm \sqrt{\frac{p^2}{4} - q}$, згідно з якою

$$k_{1,2} = -3 \pm \sqrt{9 - 13} = -3 \pm \sqrt{-4} = -3 \pm \sqrt{4}i = -3 \pm 2i.$$

Корені характеристичного рівняння комплексно-спряжені ($к_{1,2}$=$\alpha \pm \beta i$). Отже, α = - 3; β = 2. Тоді загальний розв`язок даного рівняння набуде вигляду

$$y = e^{3x}(C_1 \cos 2x + C_2 \sin 2x).$$

Завдання 2.6 Знайти загальний або частинний розв'язок лінійних неоднорідних диференціальних рівнянь другого порядку зі сталими коефіцієнтами.

1. $2y'' + y' - y = 2e^x$. 2. $y'' + y + \sin 2x = 0,\ y(\pi) = y'(\pi) = 1$.

Розв'язання.

1 Дане рівняння є ЛНДР – 2 зі сталими коефіцієнтами й спеціальною правою частиною. Його загальний розв`язок шукаємо у вигляді $y = \bar{y} + Y$. Для знаходження $\bar{y}$ ЛОДР – 2, яке відповідає даному ЛНДР – 2: $2y'' + y' - y = 0$.

Складемо характеристичне рівняння $2к^2+к-1=0$. Його корені $к_1$=-1 і $k_2 = \frac{1}{2}$. Отже, $\bar{y} = C_1 e^{-x} + C_2 e^{\frac{x}{2}}$.

Підставимо Y, Y', Y'' в дане рівняння: $2Ae^x + Ae^x - Ae^x \equiv 2e^x$. Права частина $f(x) = 2e^x$ даного рівняння є функція вигляду $f(x) = P_n(x)e^{\alpha x}$, де α=1, а n=0, тому $Y = Ae^x$ бо $\alpha \neq к_{1,2}$. Диференціюючи Y двічі, отримаємо $Y' = Ae^x, Y'' = Ae^x$. Звідки знаходимо A = 1. Отже, $Y = e^x$, а загальний розв`язок вихідного рівняння $y = C_1 e^{-x} + C_2 e^{\frac{x}{2}} + e^x$.

2 Зведемо рівняння до загального вигляду: $y'' + y = -\sin 2x$.

Далі, розв`язуючи його відповідним методом, будемо мати: $y = \bar{y} + Y$;

$$y'' + y = 0;\ \ к^2+1 = 0;\ \ к_{1,2} = \pm i;\ \ \alpha = 0; \beta = 1;$$

$$\bar{y} = C_1 \cos x + C_2 \sin x.$$

Оскільки $f(x) = -\sin 2x$, то $b = 2(\pm bi = \pm 2i \neq k_{1,2})$ і тому

$$\begin{array}{c|l} 1 & Y = M\cos 2x + N\sin 2x \\ 0 & Y' = -2M\sin 2x + 2N\cos 2x \\ 1 & Y'' = -4M\cos 2x - 4N\sin 2x \end{array} \qquad \begin{array}{c|l} \cos 2x & M - 4M = 0; M = 0; \\ \sin 2x & N - 3N = -1; N = \frac{1}{3}. \end{array}$$

Отже, $Y = \frac{1}{3}\sin 2x$ і загальний розв`язок неоднорідного рівняння набуде вигляду: $y = C_1 \cos x + C_2 \sin x + \frac{1}{3}\sin 2x$.

Знаходимо $y' = -C_1 \sin x + C_2 \cos x + \frac{2}{3}\cos 2x.$

Ураховуючи початкові умови: при $x = \pi; y = y' = 1,$ отримаємо систему

$\begin{cases} 1 = -C_1, \\ 1 = -C_2 + \frac{2}{3}, \end{cases}$ розв'язавши яку, знаходимо C_1=- 1, $C_2 = -\frac{1}{3}$. Підставляючи числові значення C_1 і C_2 в загальний розв`язок, одержимо шуканий частинний розв`язок

$$y = -\cos x - \frac{1}{3}\sin x + \frac{1}{3}\sin 2x.$$

Бібліографічний список

1. Ефимов Н.В. Краткий курс аналитической геометрии. – М., 2005.
2. Беклемишев Д.В. Курс аналитической геометрии и линейной алгебры. 10-е изд., испр. — М., 2005.
3. Ильин В.А. Ким Г.Д. Линейная алгебра и аналитическая геометрия. – М., Изд. МГУ, 1998.
4. Пискунов Н.С. Дифференциальное и интегральное исчисления. Учеб.: в 2-х т. Т.1 – М., 1978.
5. Пискунов Н.С. Дифференциальное и интегральное исчисления. Учеб.: в 2-х т. Т.2 – М., 1978.
6. Кудрявцев Л.Д. Кратний курс математического анализа М, 1989.
7. Смирнов В.И. Курс высшей математики т.1. М., 1974.
8. Каплан И.А., ПустынниковВ. И. / Под ред. Пустынникова В. И. Практикум по высшей математике. В 2-х т. Т. 1, 2. 6-е изд., М.,2006.
9. Петровский И. Г. Лекции по теории обыкновенных дифференциальных уравнений / Под ред. А. Д. Мышкиса, О. А. Олейиик. — М., 1984.
10. Петрова А.Ю. Тексти лекцій з курсу «Вища математика» для студентів спеціальності 072 «Фінанси, банківська справа та страхування». – Х.: ХНУБА, 2016. —183с.
11. Петрова А.Ю. Методичні вказівки до практичних занять з курсу «Вища математика» для студентів спеціальності 072 «Фінанси, банківська справа та страхування» – Х.: ХНУБА, 2016. —176с.
12. Петрова А.Ю. Методичні вказівки до самостійної роботи з курсу «Вища математика» для студентів спеціальності 072 «Фінанси, банківська справа та страхування» – Х.: ХНУБА, 2016. —69с.
13. Лисянська Г.В. Методичні вказівки до індивідуальної роботи з дисципліни «Вища математика» для студентів спеціальностей 071 «Облік і оподаткування», 072 «Фінанси, банківська справа та страхування», 075 «Маркетинг» – Х.: ХНУБА, 2018. – 25с.

ЗМІСТ

Вступ…….....3
Програма навчальної дисципліни .....……..… 3
Контрольна робота №1……...…… 4
Зразок виконання контрольної роботи №1 ...…… 13
Контрольна робота № 2……..…….……. 24
Зразок виконання контрольної роботи №2 ..…….…… 39
Бібліографічний список ……..…….. 49

Навчальне видання

Методичні вказівки до виконання контрольних робіт з дисципліни «Вища математика» для студентів спеціальності 075 «Маркетинг» заочної форми здобуття освіти.

Укладач: Гаєвська Вікторія Олексіївна

Відповідальний за випуск О.О. Аршава

Редактор за редакцією авторів

План 2019 р., поз.228 Формат Папір друк. №2.
Підп. до друку 16.12.19 Обл.-вид. арк. Безкоштовно
Надруковано на ризографі Умов .друк. арк. 2,4
Тираж 50 прим. Зам. 5

ХНУБА, Україна, 61002, Харків, вул. Сумська, 40

Підготовлено та надруковано РВВ Харківського національного університету будівництва та архітектури

Міністерство освіти і науки України

ХАРКІВСЬКИЙ НАЦІОНАЛЬНИЙ УНІВЕРСИТЕТ БУДІВНИЦТВА ТА АРХІТЕКТУРИ

Спеціальність 075

МЕТОДИЧНІ ВКАЗІВКИ

до виконання контрольних робіт

з дисципліни «Вища математика»

для студентів спеціальності 075 «Маркетинг»

заочної форми здобуття освіти

Харків 2019